19 Rakamının içindeki arabaları ok işareti yönünde gidecekleri yere götürelim?

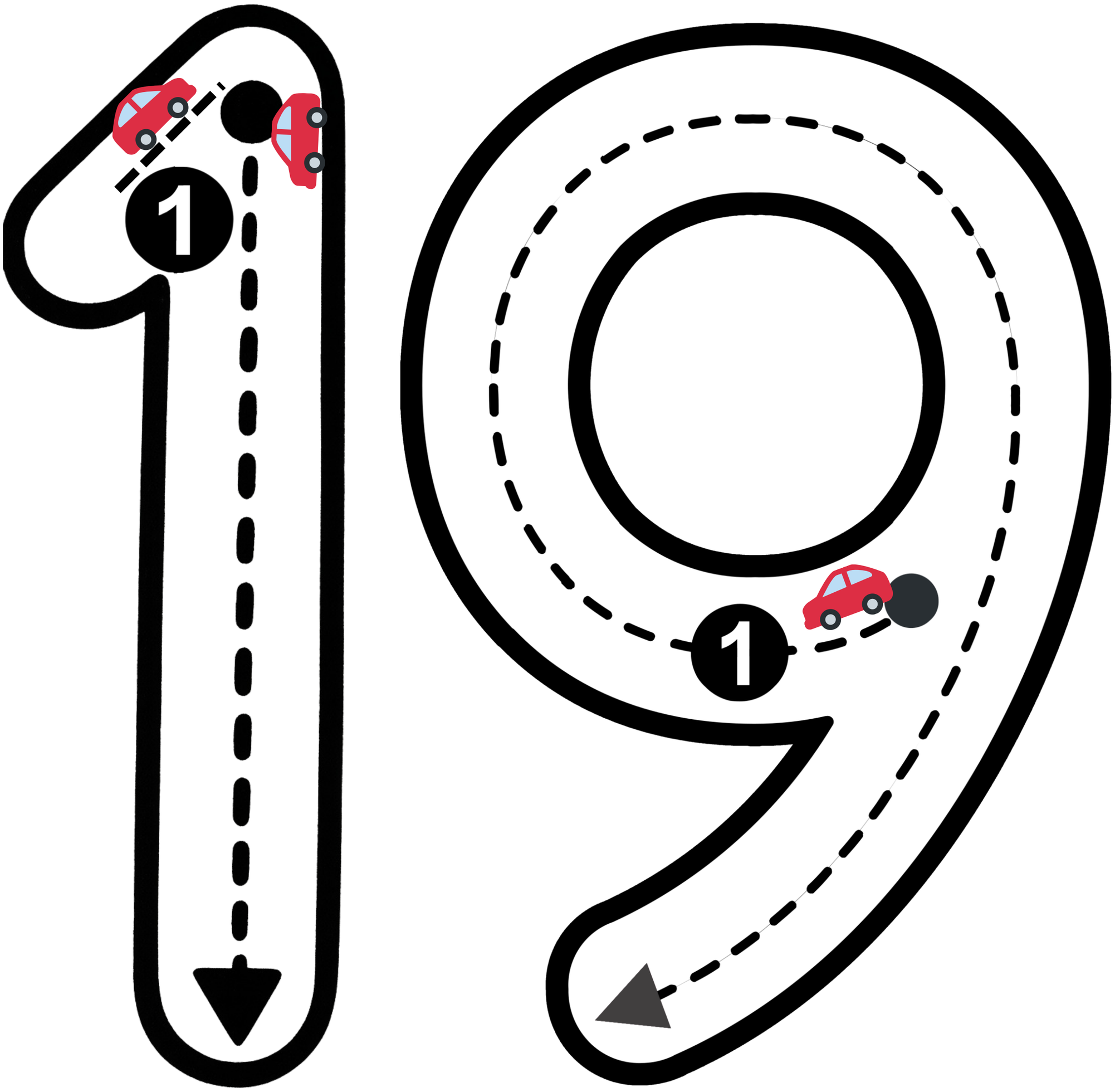

annenin okulu

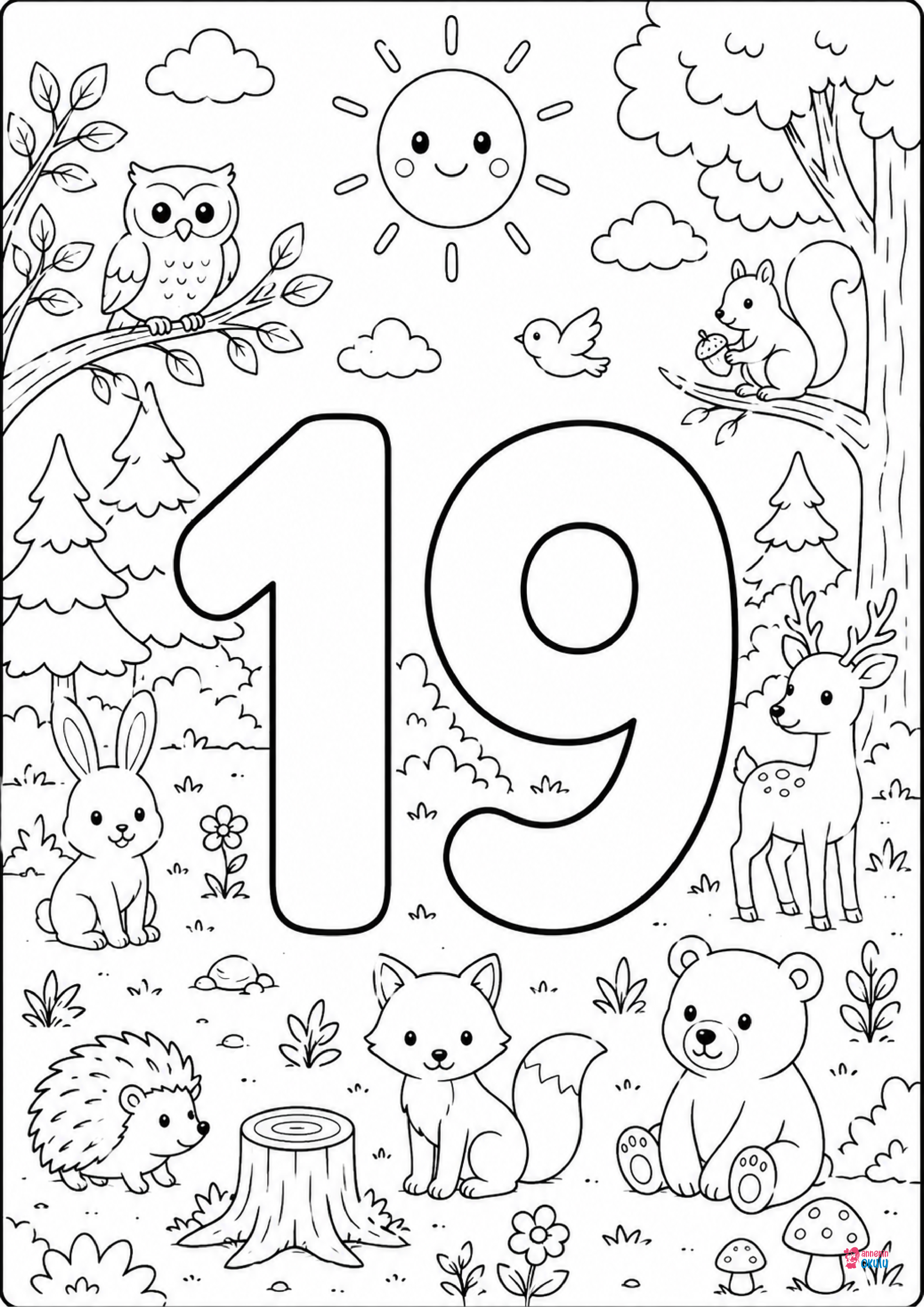

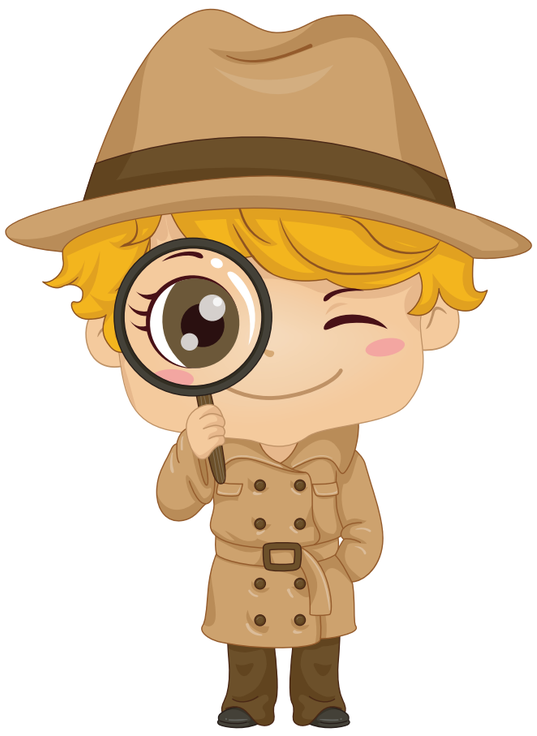

10
annemin okulu

Aşağıdakilerden 19 yazan daireleri boyayalım.

19

16	18	4	17	19
17	19	18	9	13
12	3	19	18	14
18	17	6	19	4
19	5	14	17	18

annenin okulu

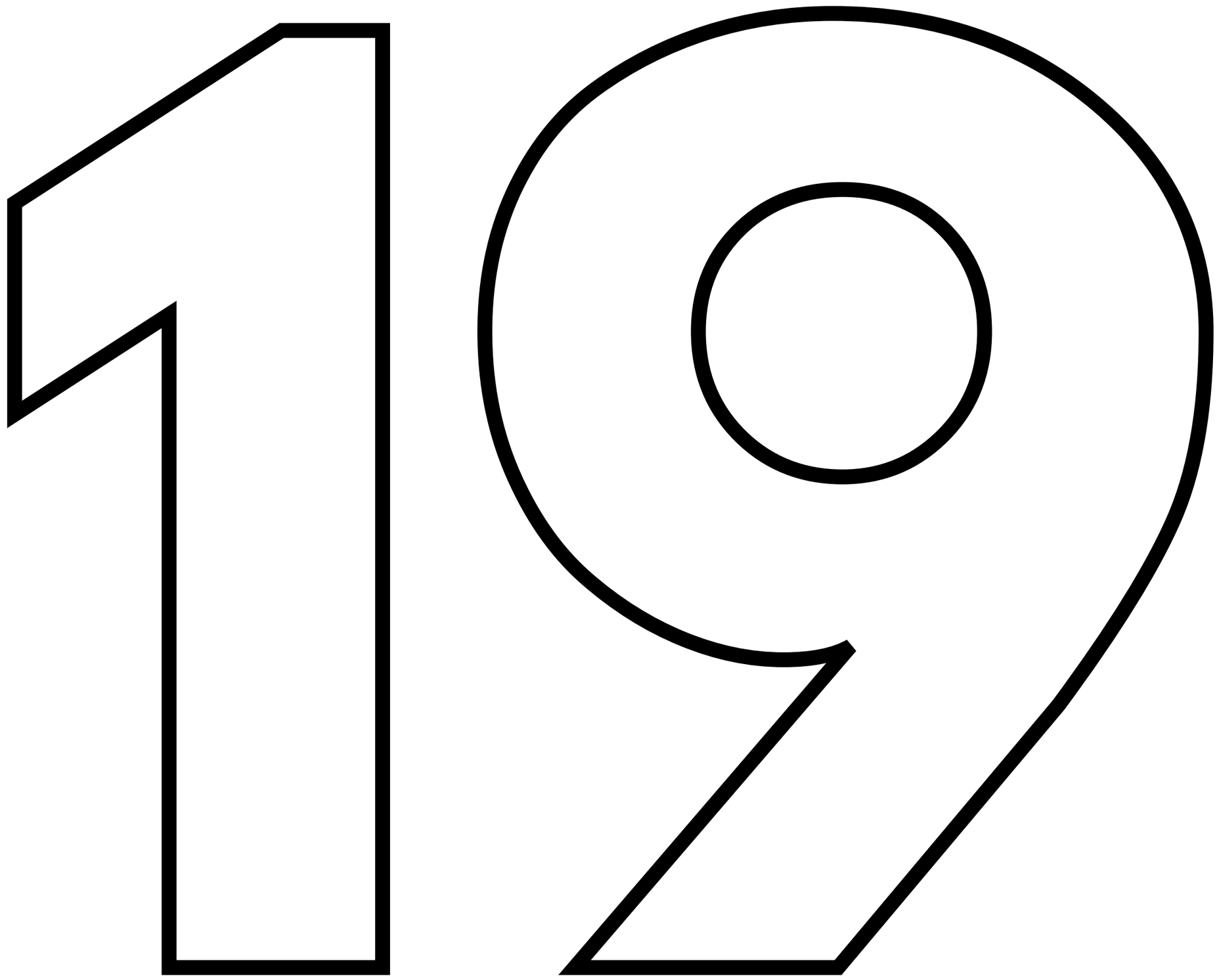

19 Rakamını kullanarak resim çizelim?

annenin okulu

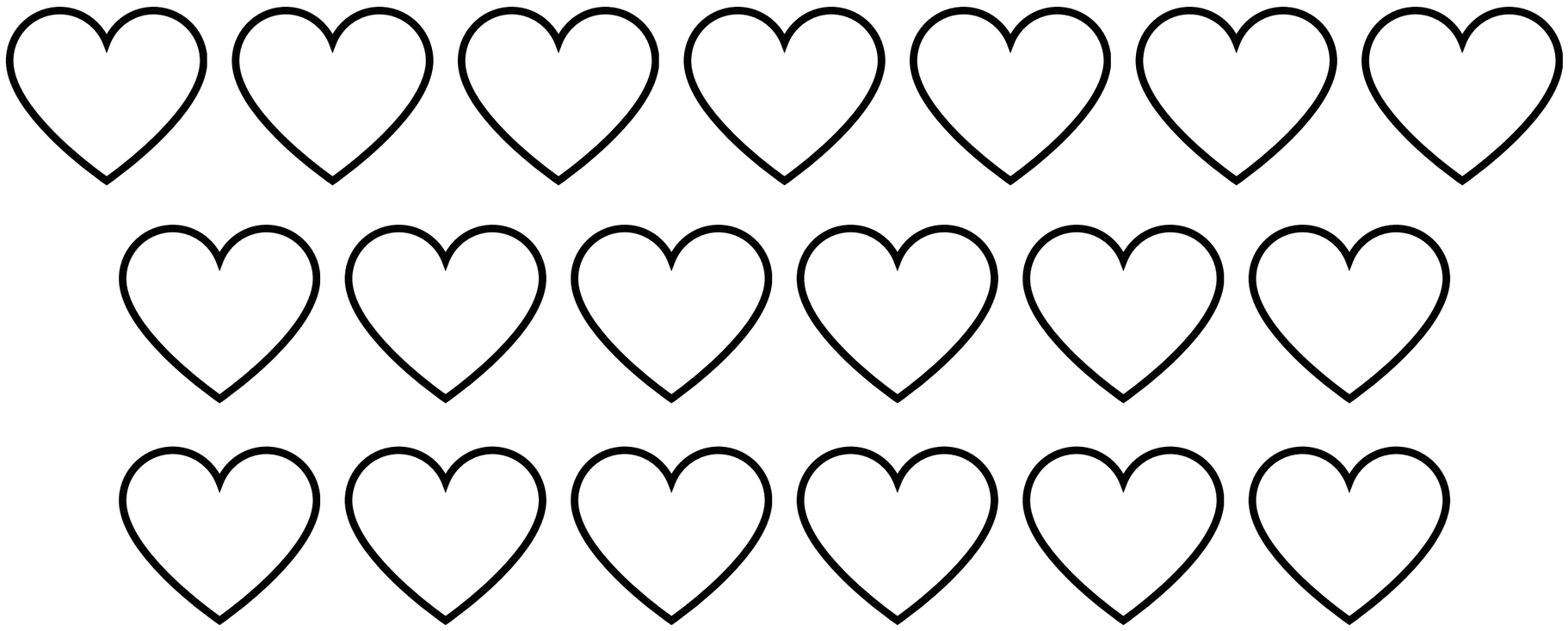

Aşağıda kaç tane kalp var?
Kalpleri boyayıp 19 rakamlarının çizgilerinden giderek tamamlayalım.

19

19 19 19 19 19 19

19 19 19 19 19 19

19 19 19 19 19 19

19 19 19 19 19 19

19 19 19 19 19 19

19 19 19 19 19 19

annenin okulu

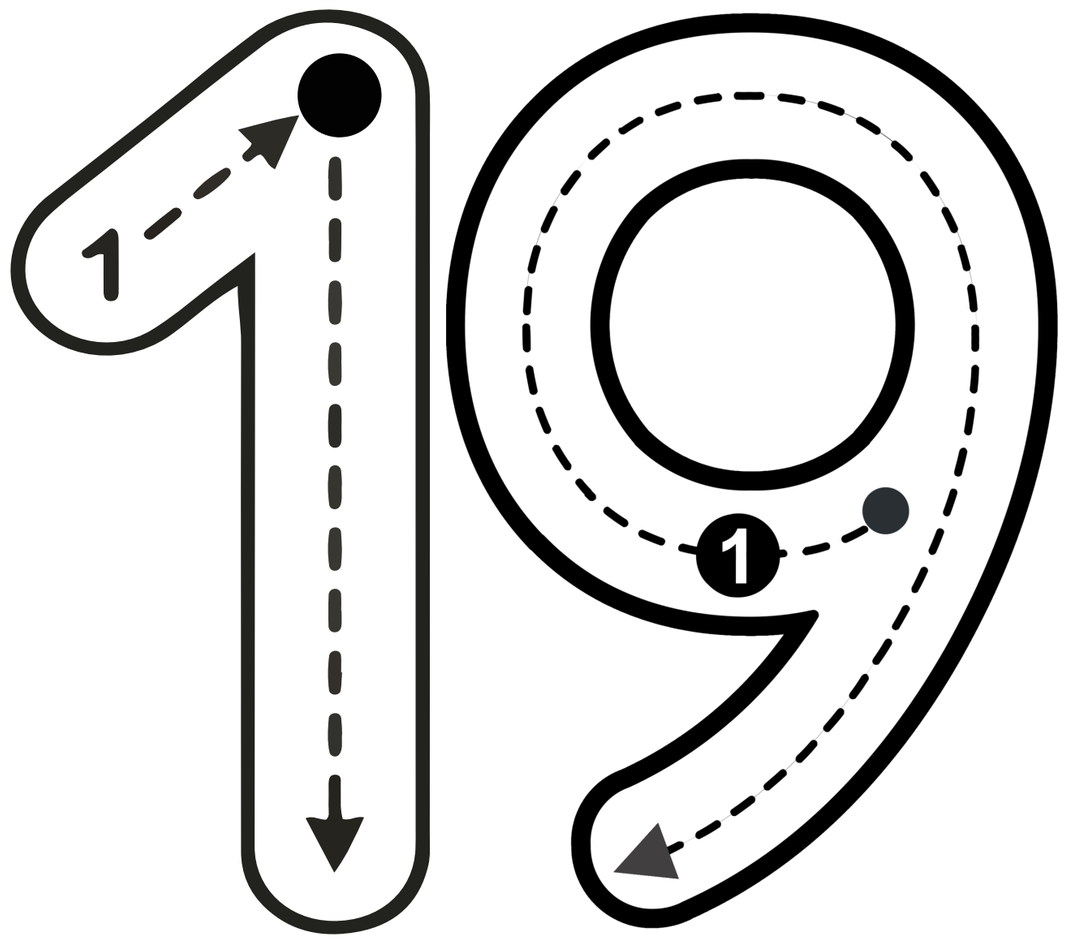

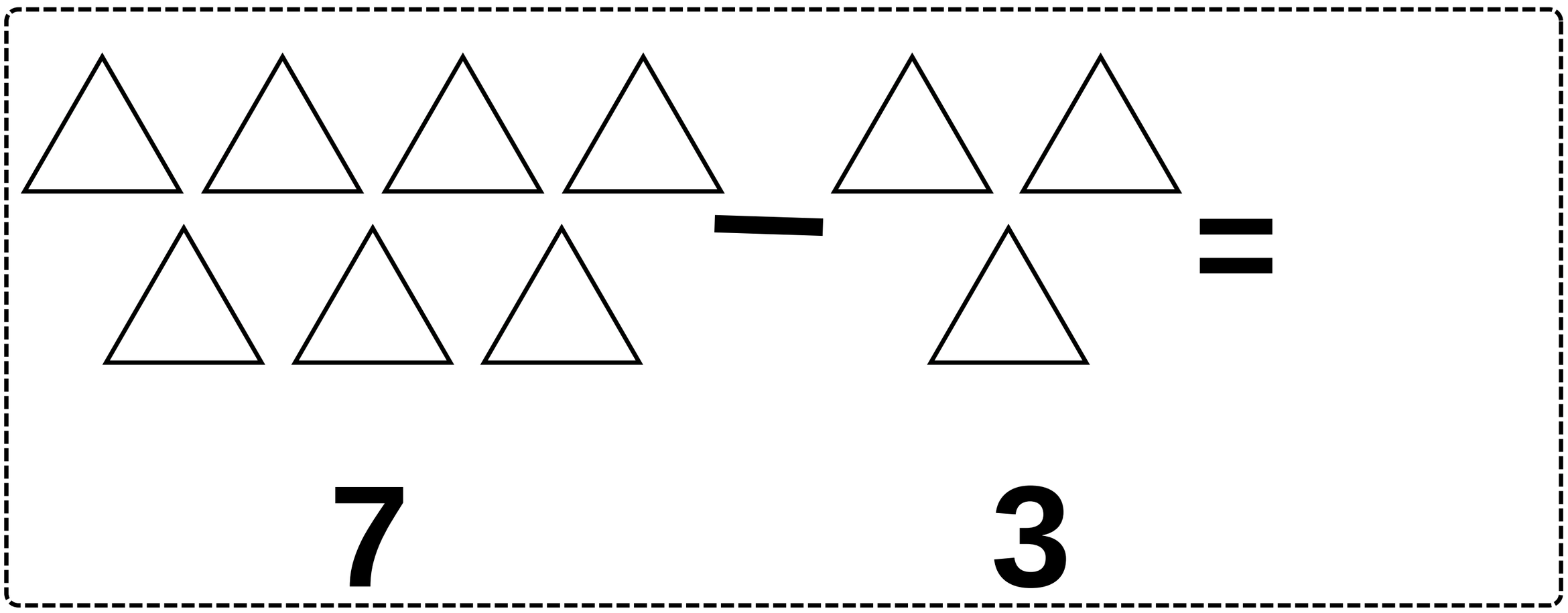

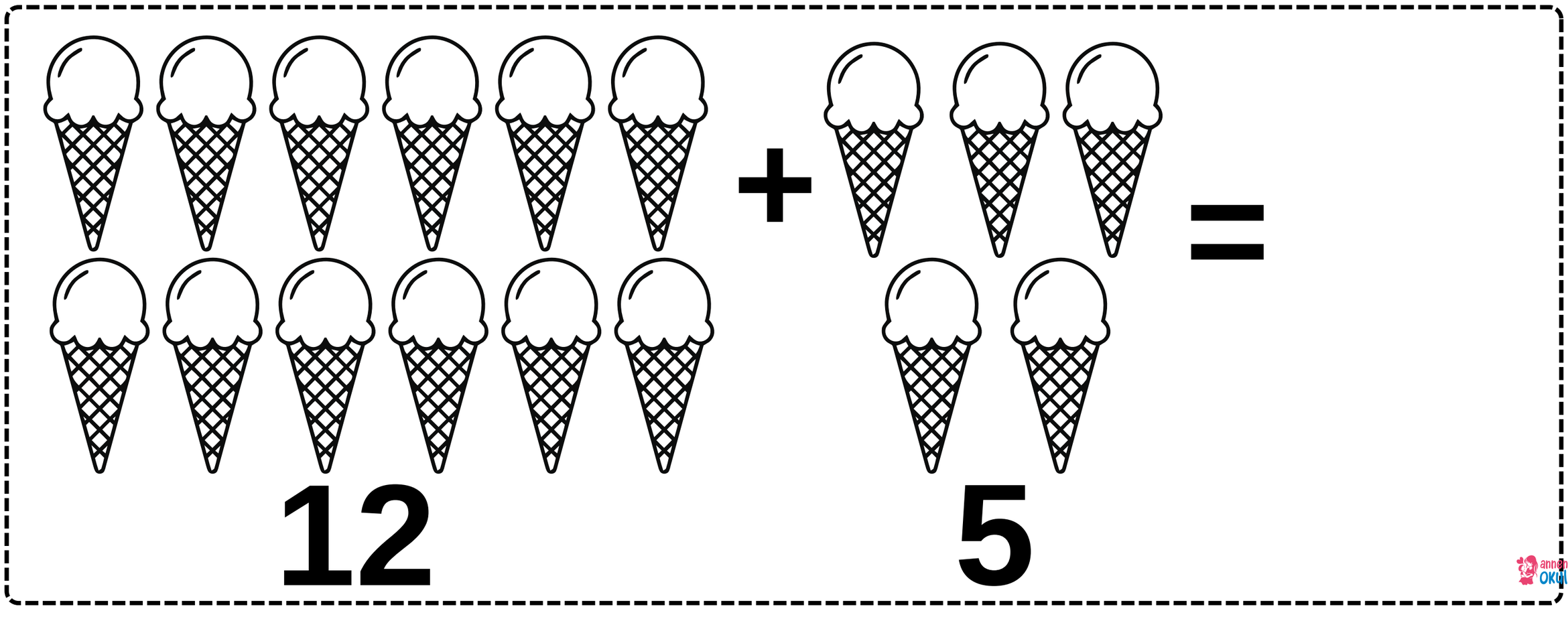

19 sayısının kesik çizgilerinin üzerinden kalem ile çizelim, toplama/çıkarma işlemlerini yapalım.