18 Rakamının içindeki arabaları ok işareti yönünde gidecekleri yere götürelim?

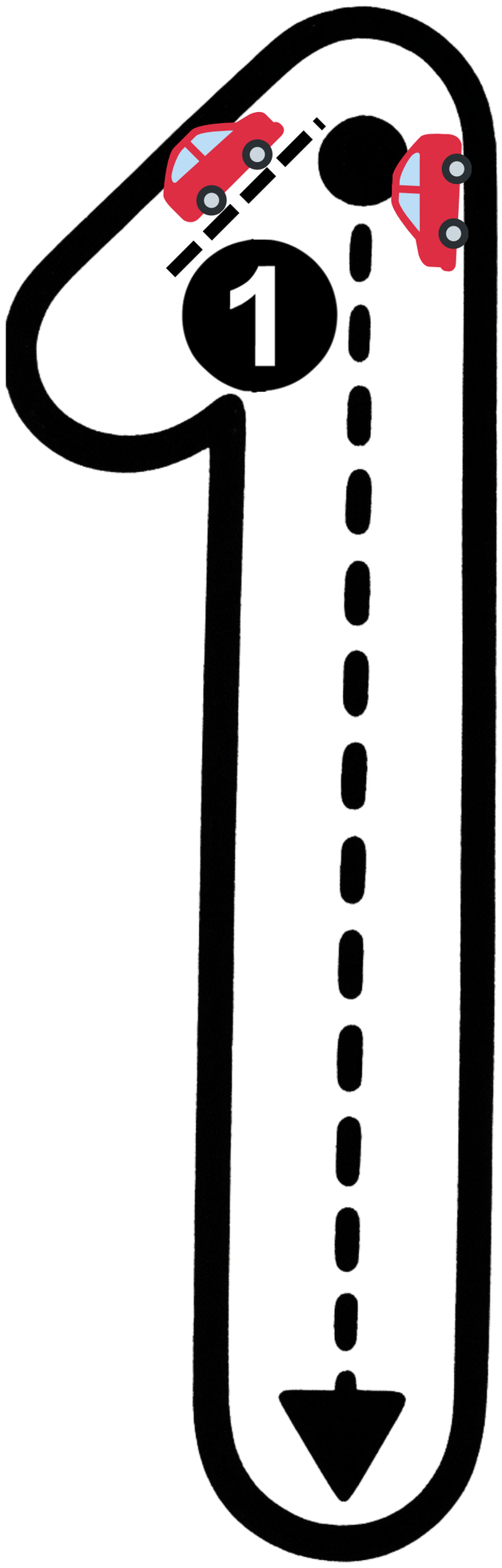

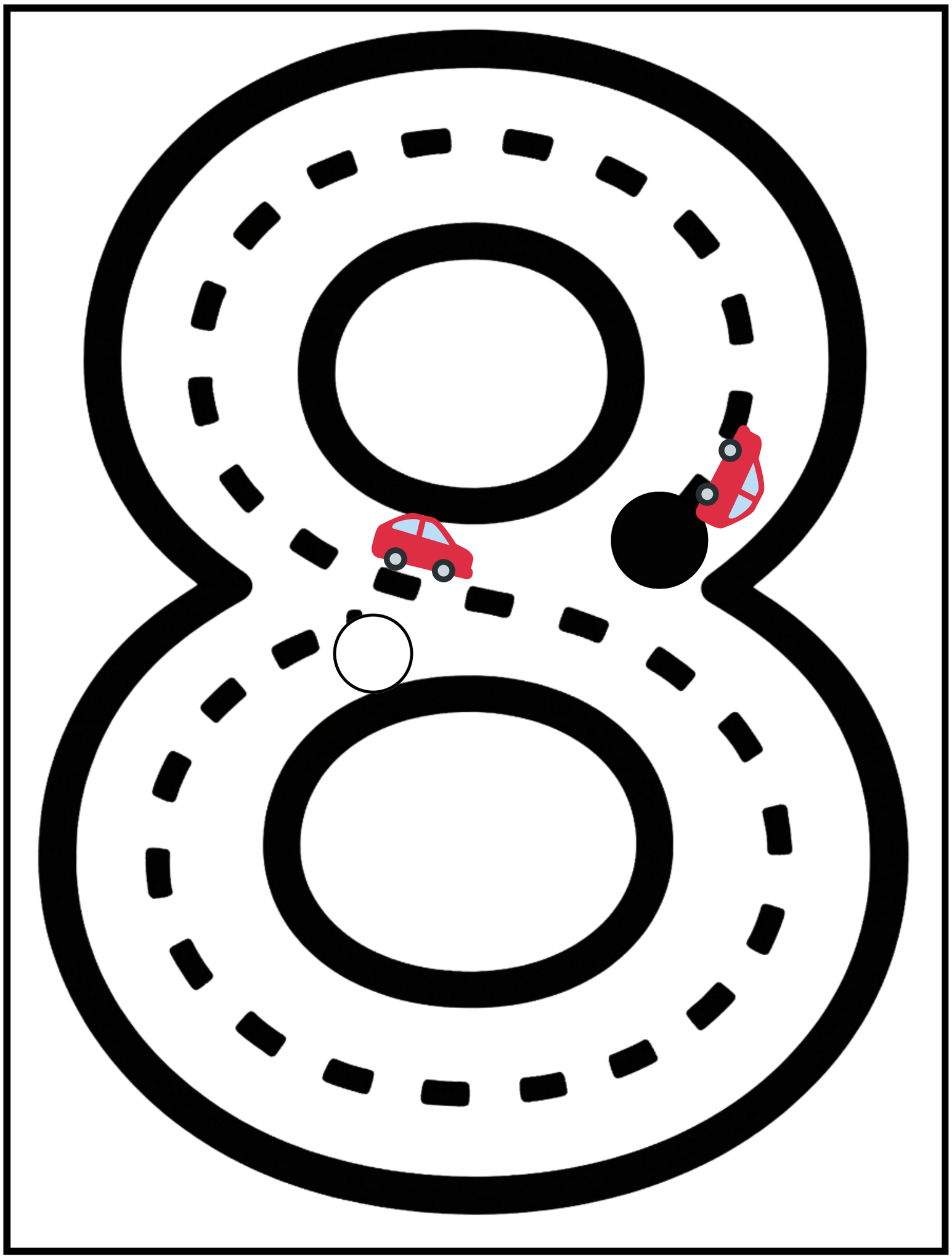

annenin okulu

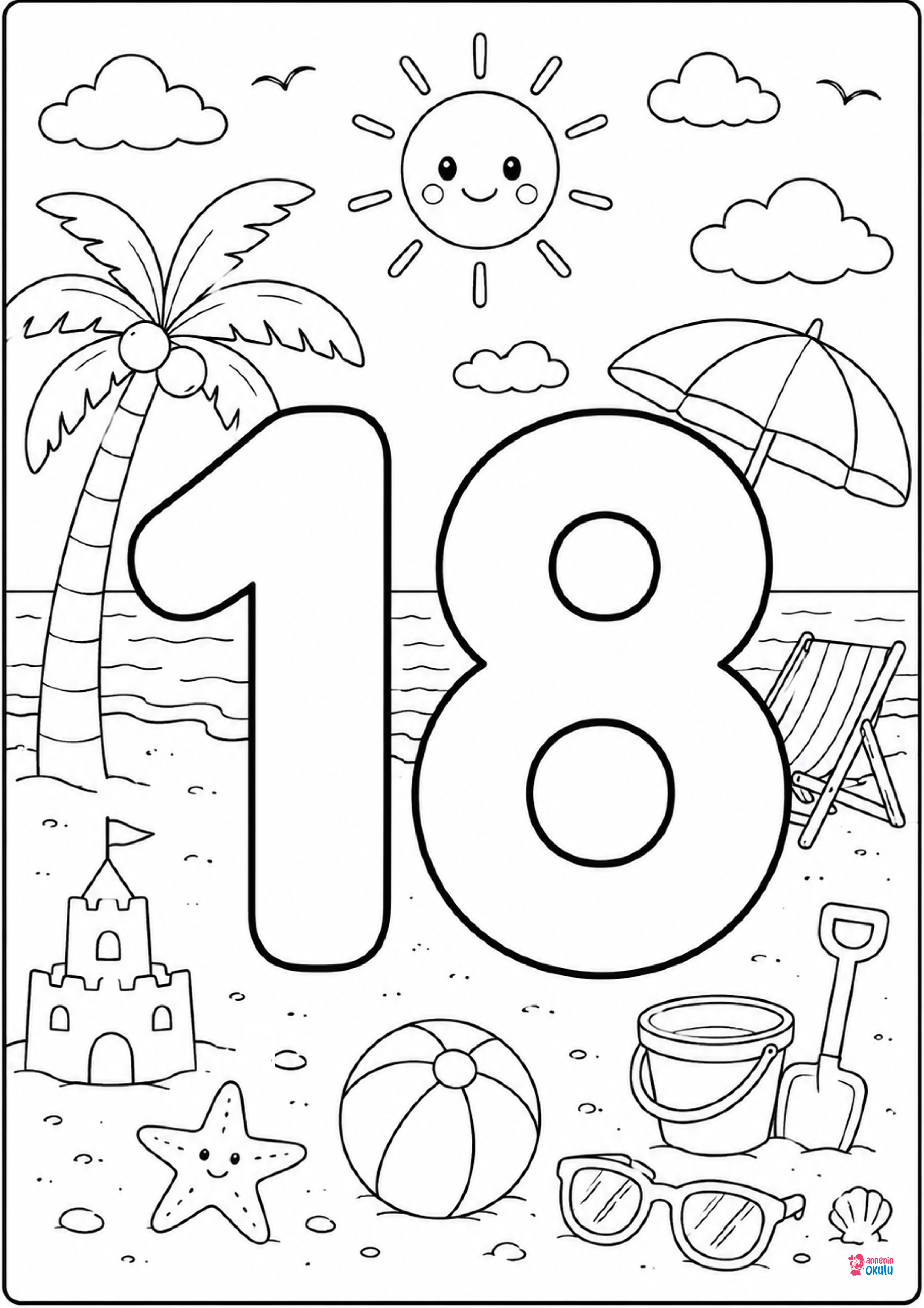

annenin okulu

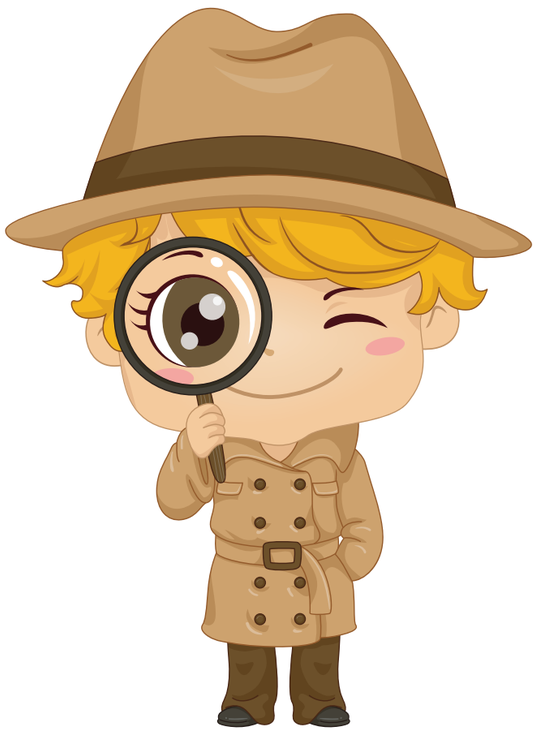

Aşağıdakilerden 18 yazan daireleri boyayalım.

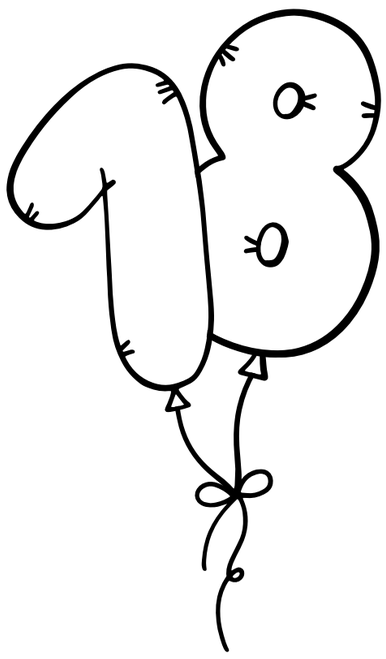

16 18 4 17 12

17 16 18 9 13

12 3 17 18 14

18 17 6 16 4

8 5 14 17 18

annenin okulu

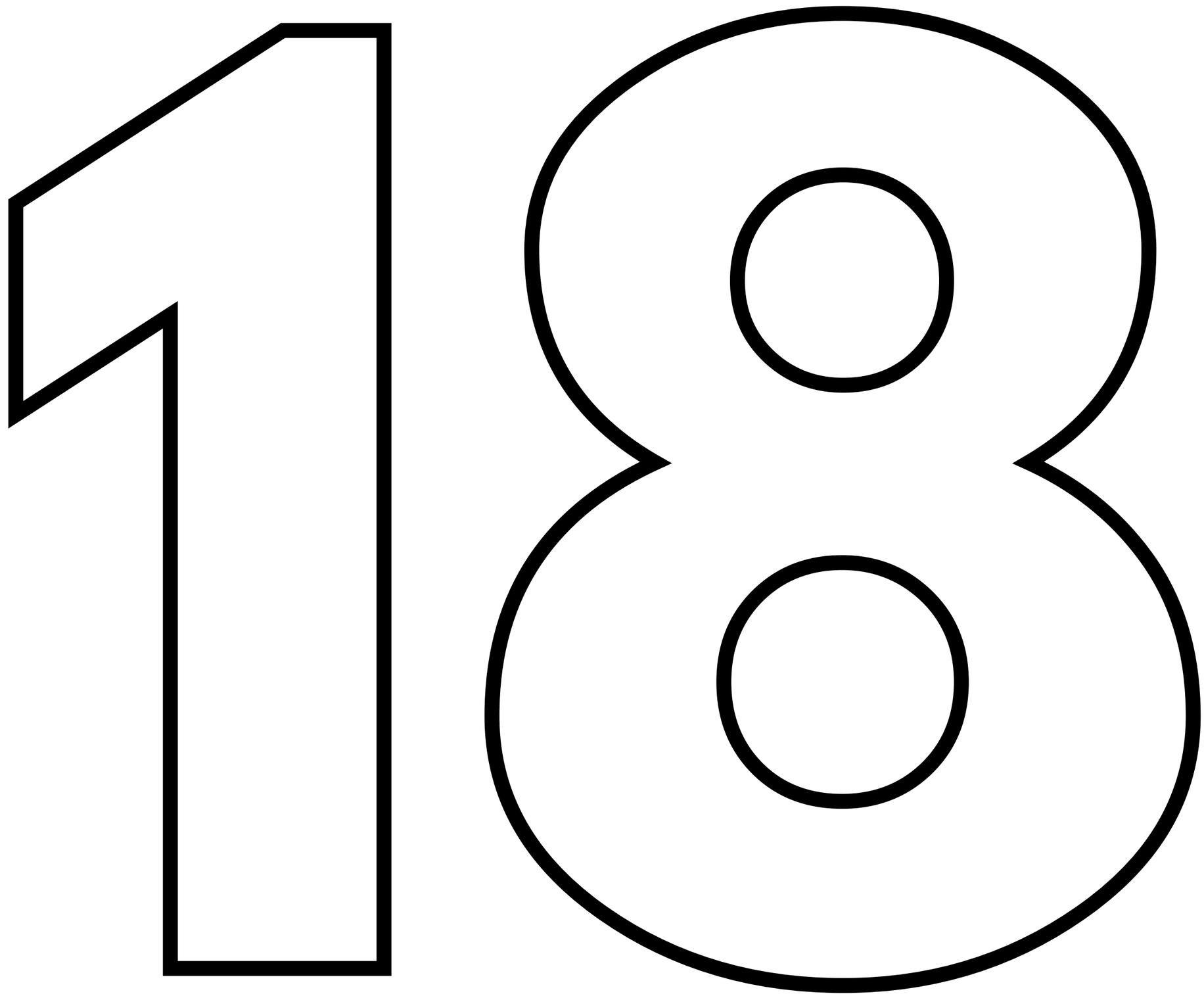

18 Rakamını kullanarak resim çizelim?

Aşağıda kaç tane yaprak var?
yaprakları boyayıp 18 rakamlarının çizgilerinden giderek tamamlayalım.

18

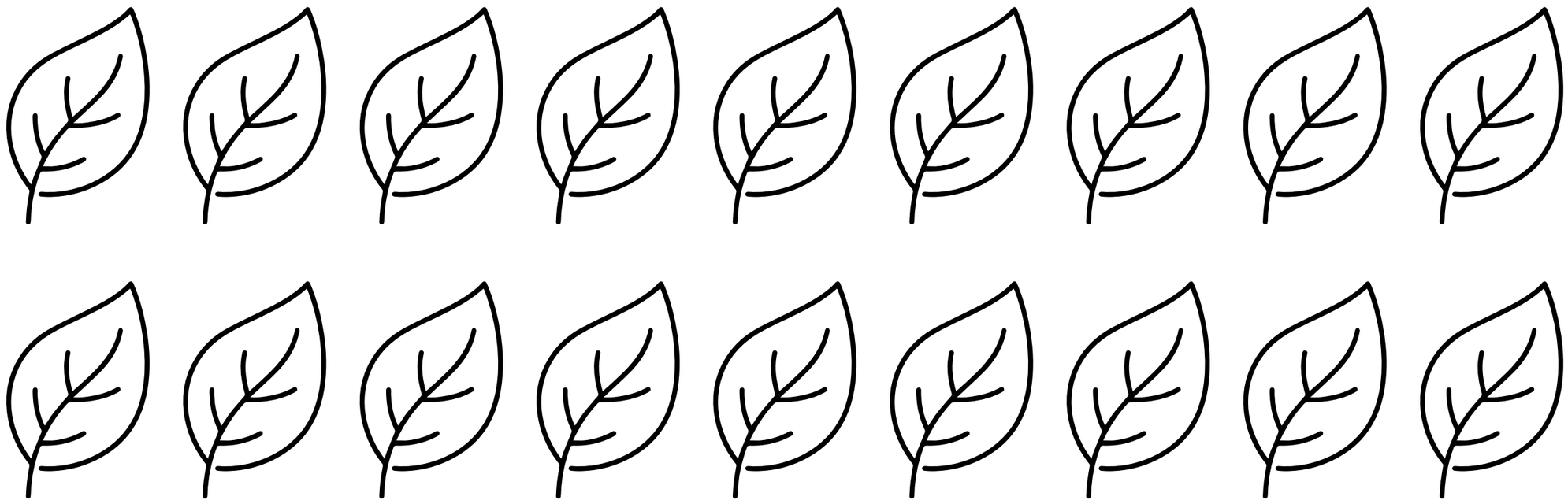

18 18 18 18 18 18

18 18 18 18 18 18

18 18 18 18 18 18

18 18 18 18 18 18

18 18 18 18 18 18

annenin okulu

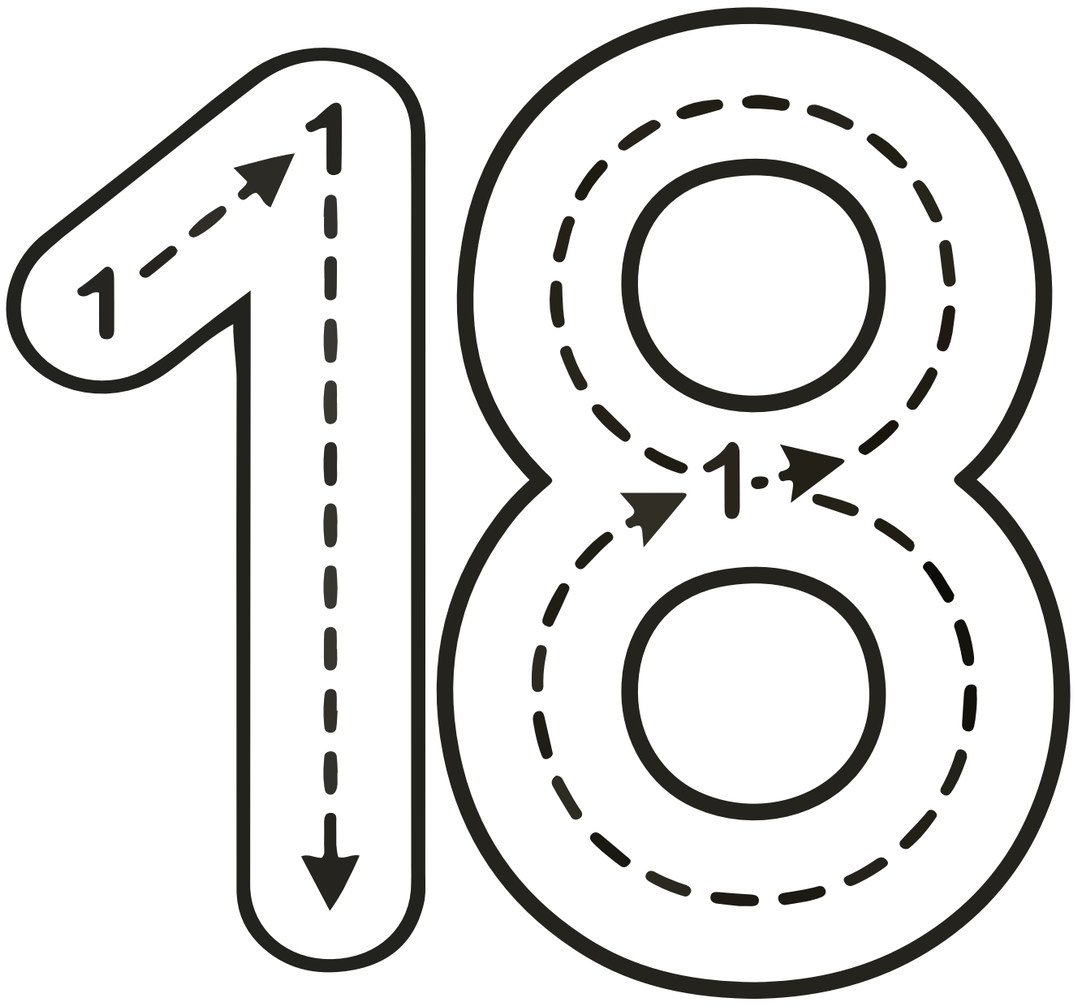

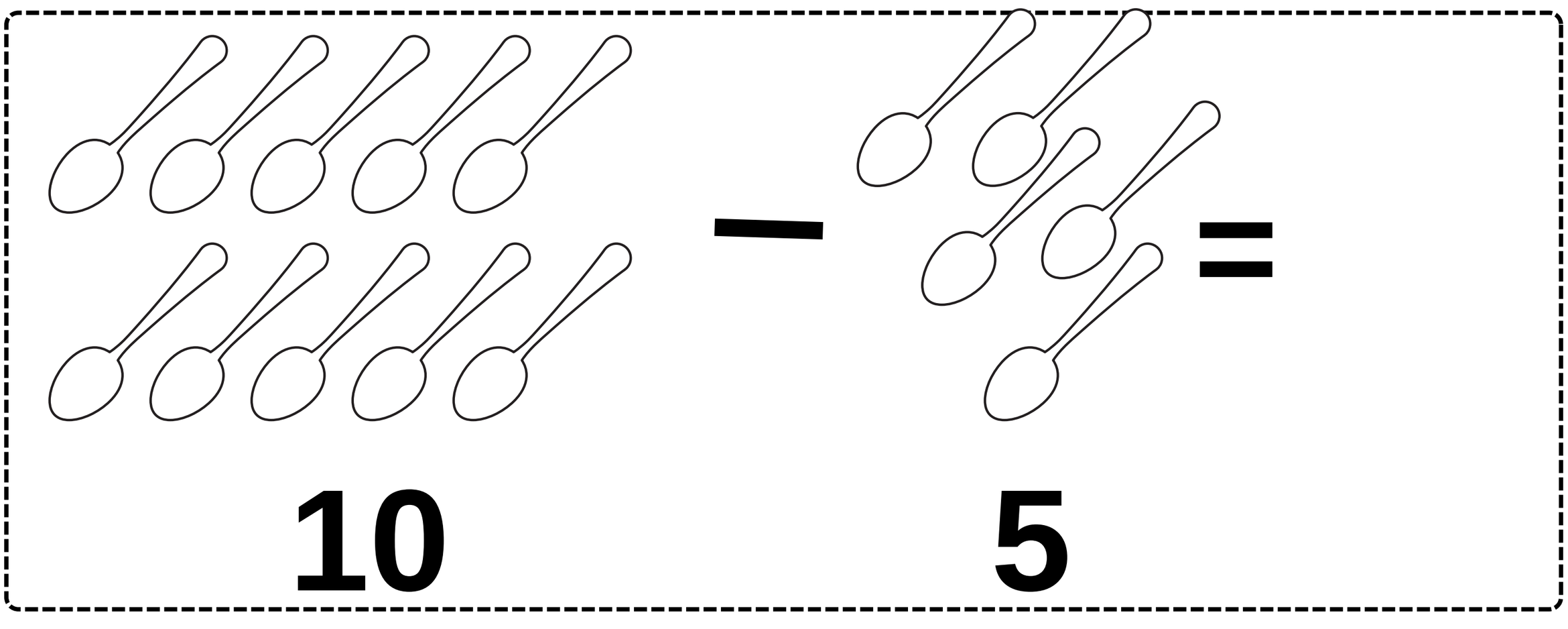

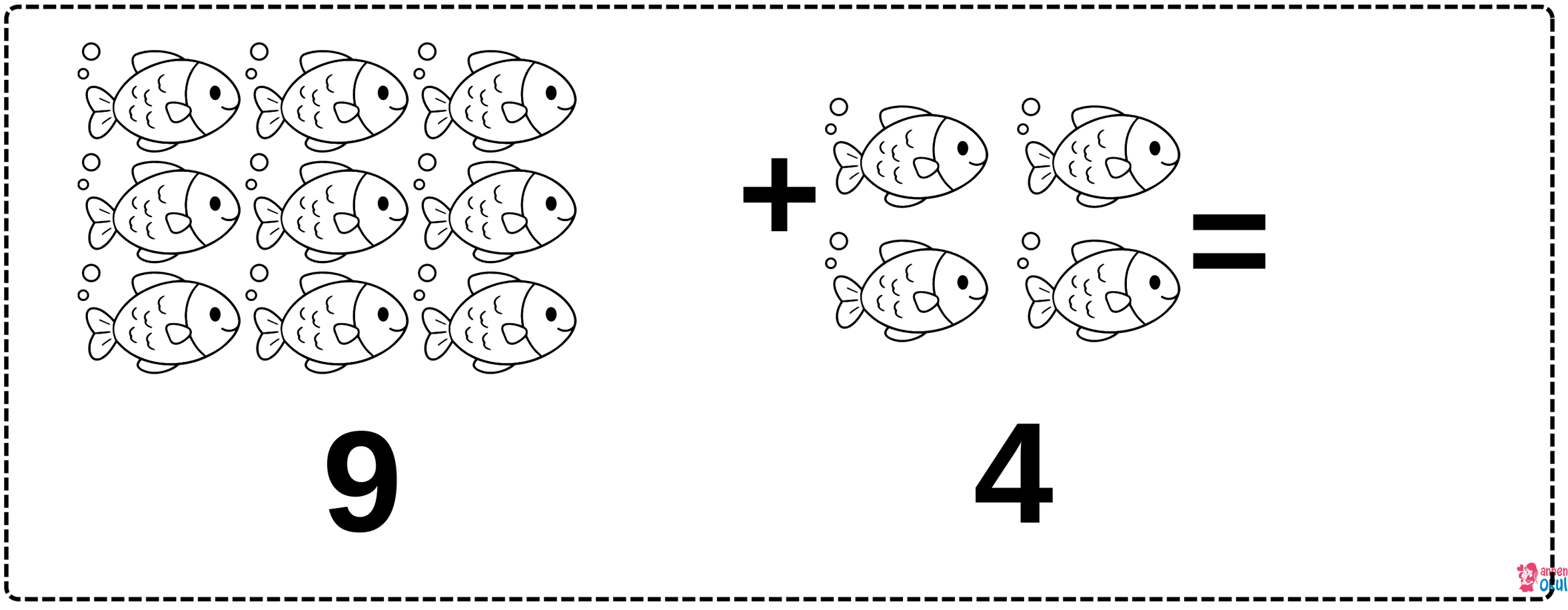

18 sayısının kesik çizgilerinin üzerinden kalem ile çizelim, toplama/çıkarma işlemlerini yapalım.