17 Rakamının içindeki arabaları ok işareti yönünde gidecekleri yere götürelim?

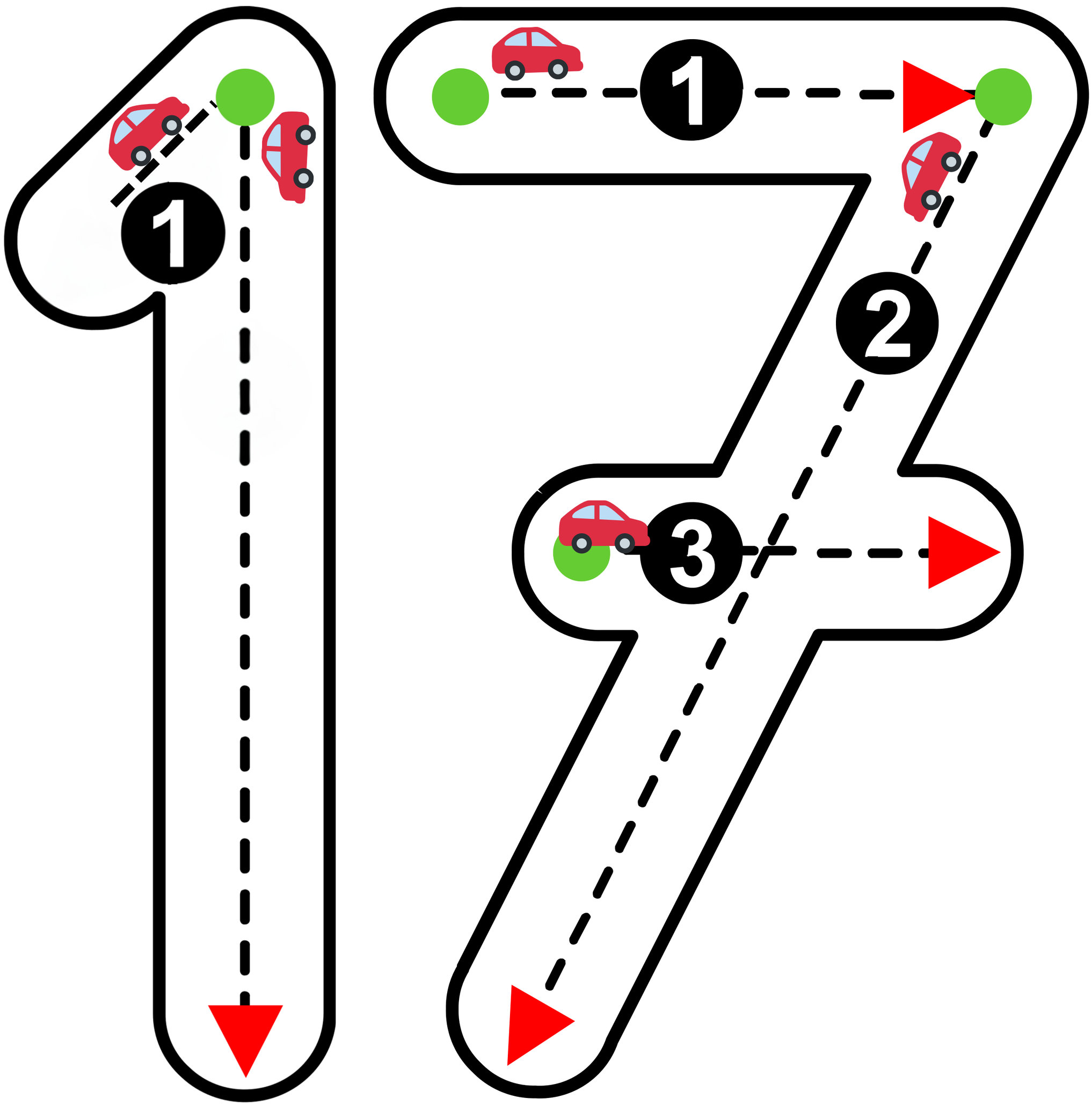

annenin okulu

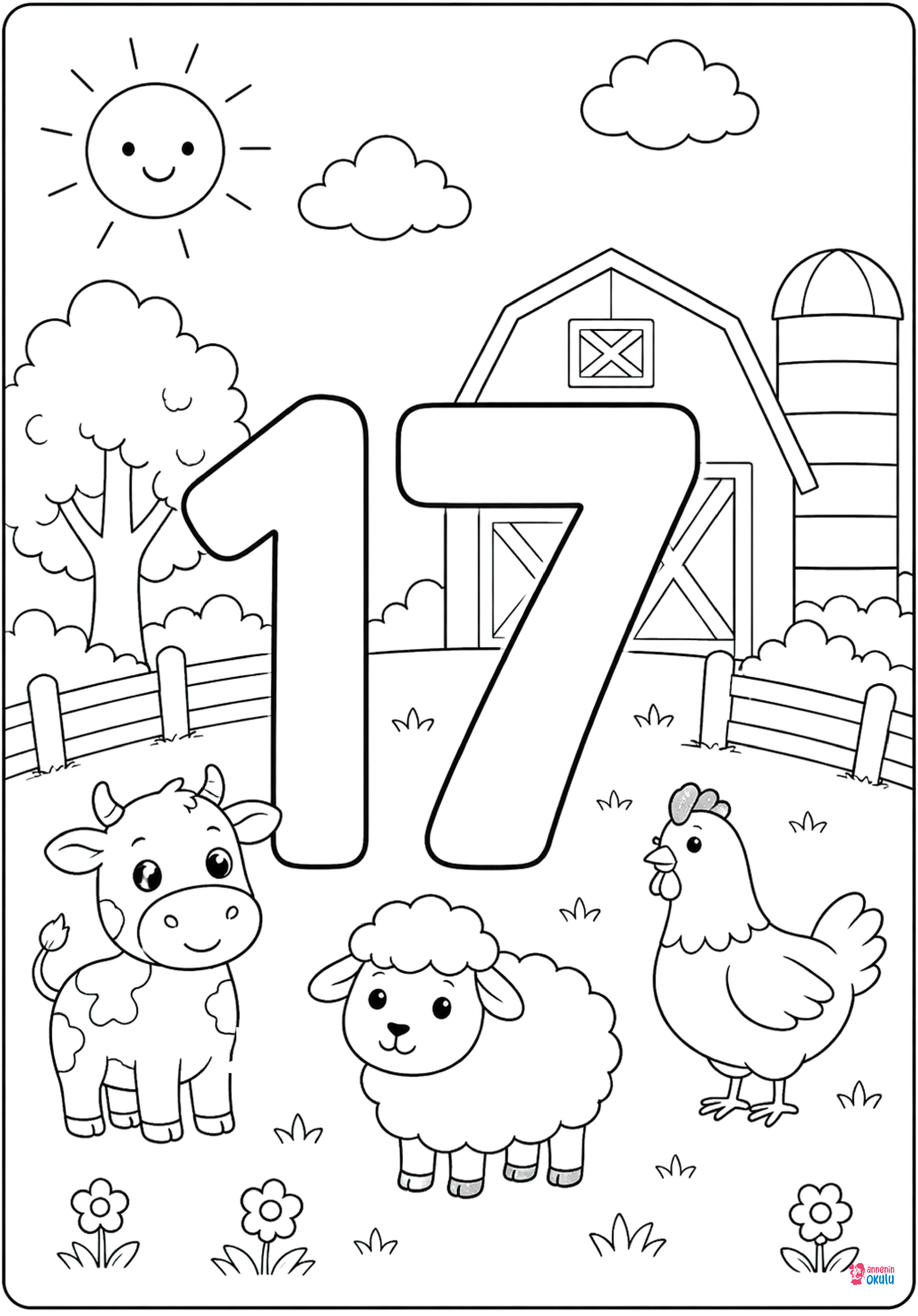
annenin okulu

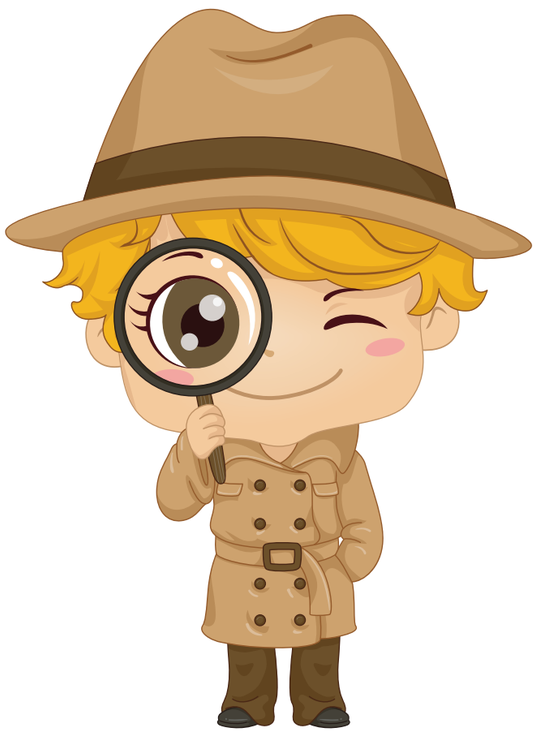

Aşağıdakilerden 17 yazan daireleri boyayalım.

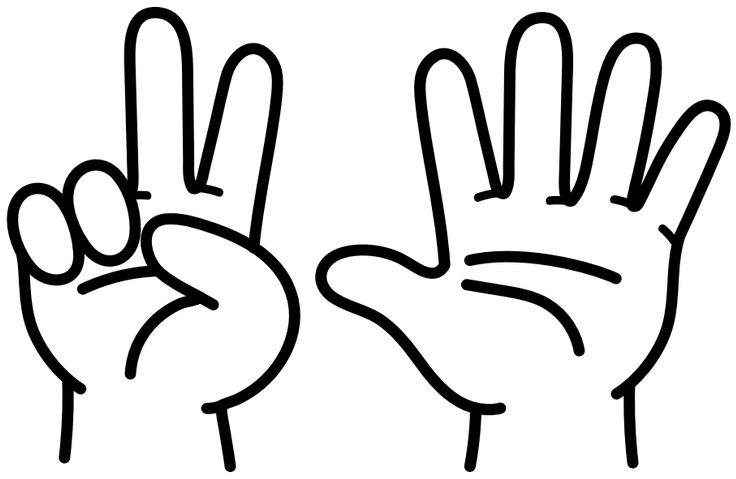

16 11 4 17 12

17 16 12 9 13

12 3 17 13 14

14 17 6 16 4

8 5 14 17 16

annenin okulu

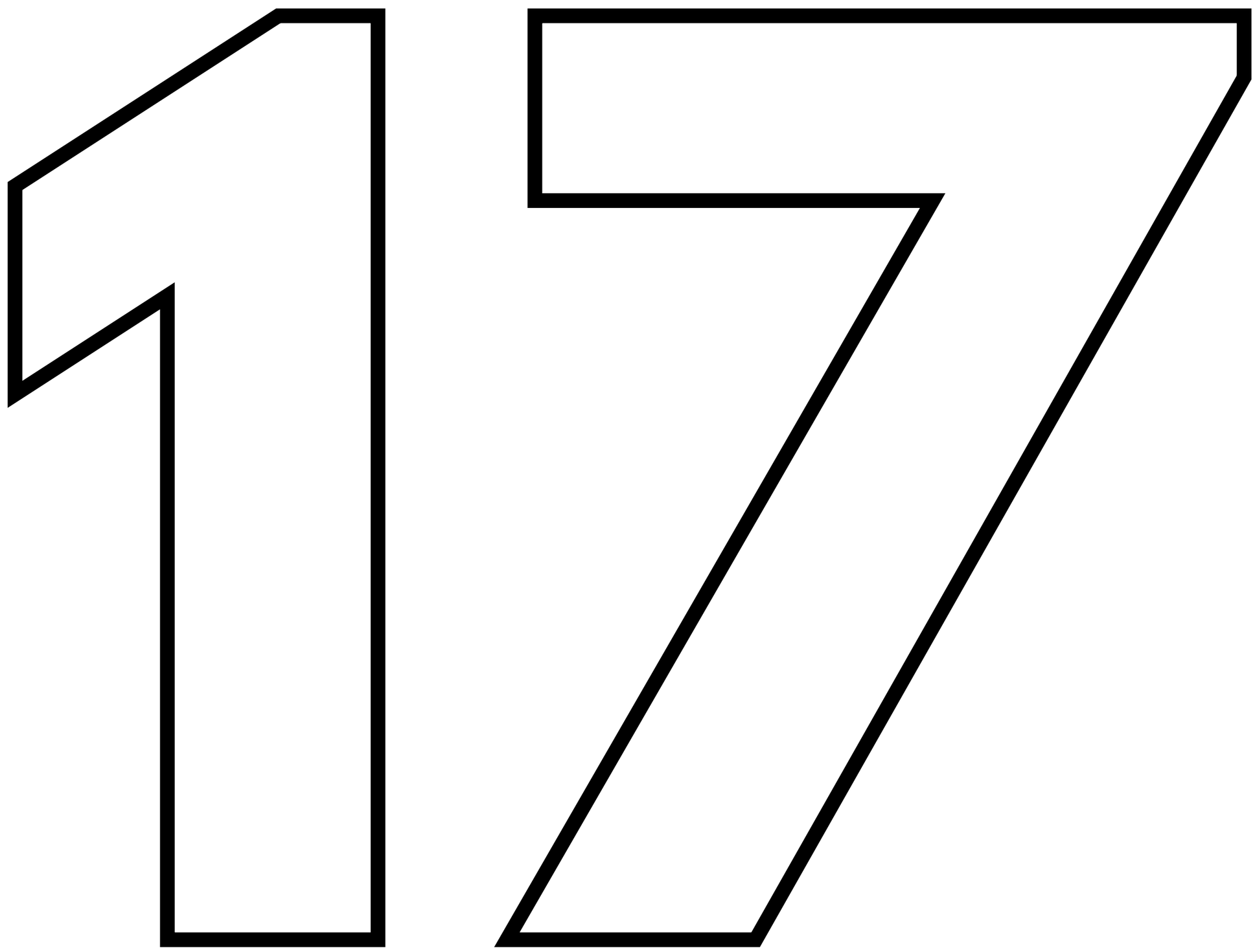

17 Rakamını kullanarak resim çizelim?

annenin okulu

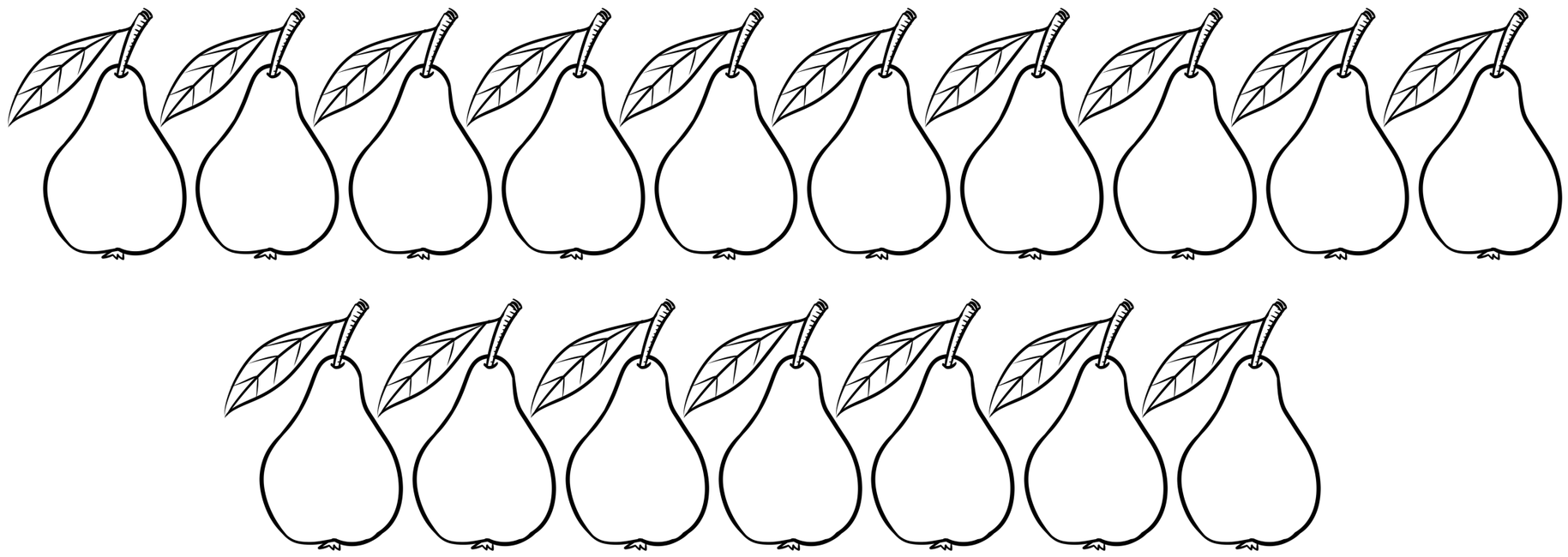

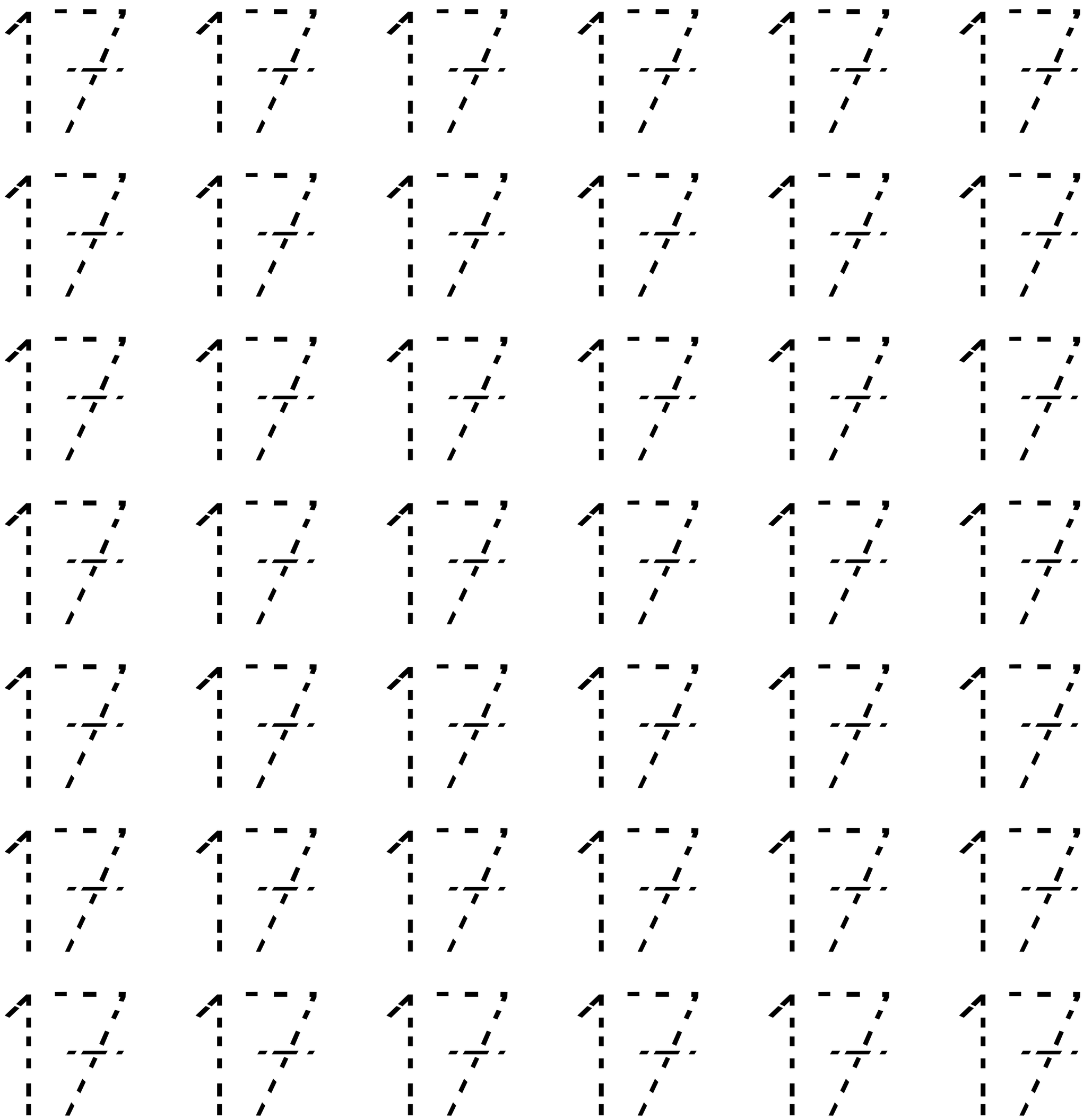

Aşağıda kaç tane armut var?
Armutları boyayıp 17 rakamlarının çizgilerinden giderek tamamlayalım.

17

annenin okulu

17 sayısının kesik çizgilerinin üzerinden kalem ile çizelim, toplama/çıkarma işlemlerini yapalım.

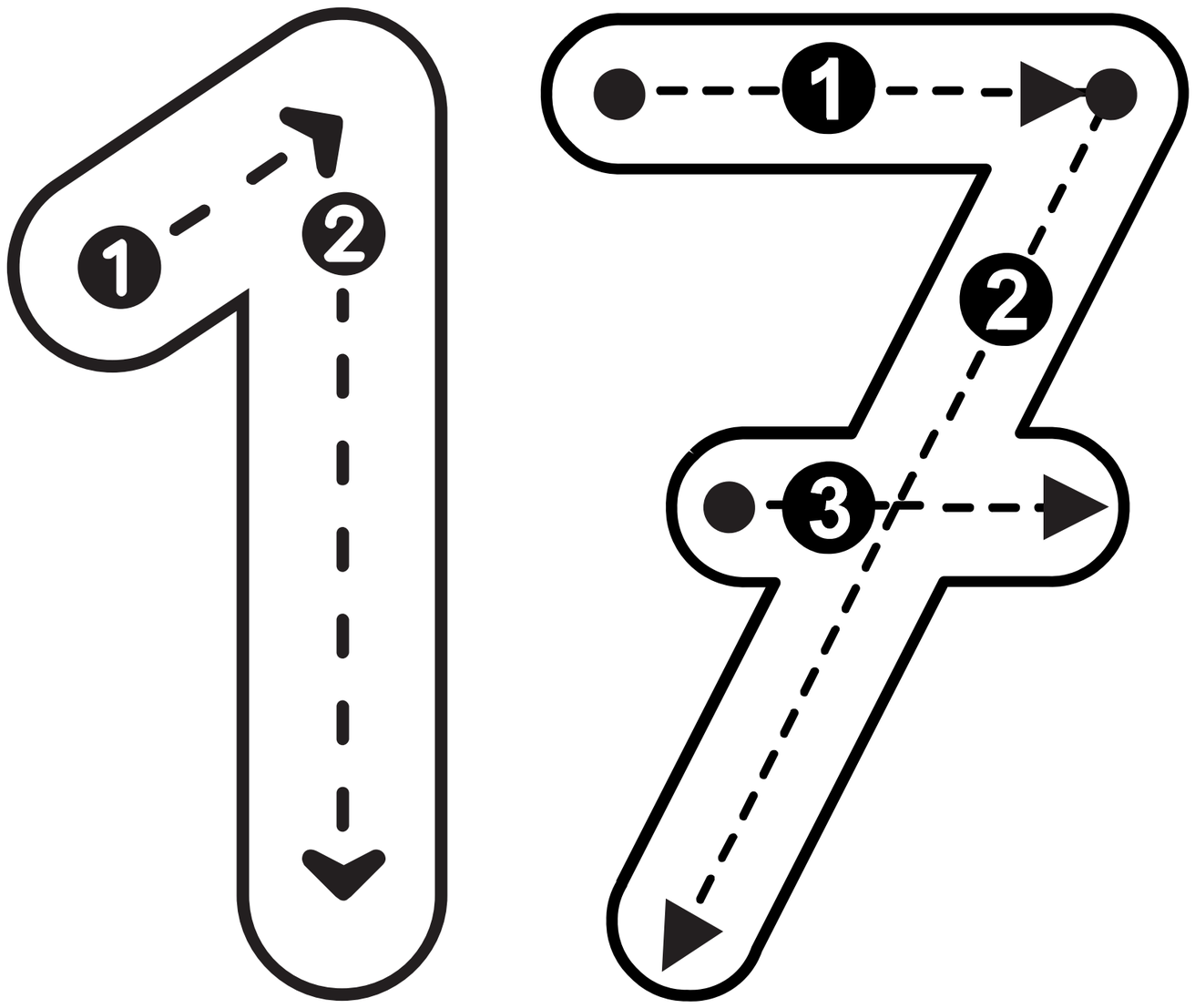

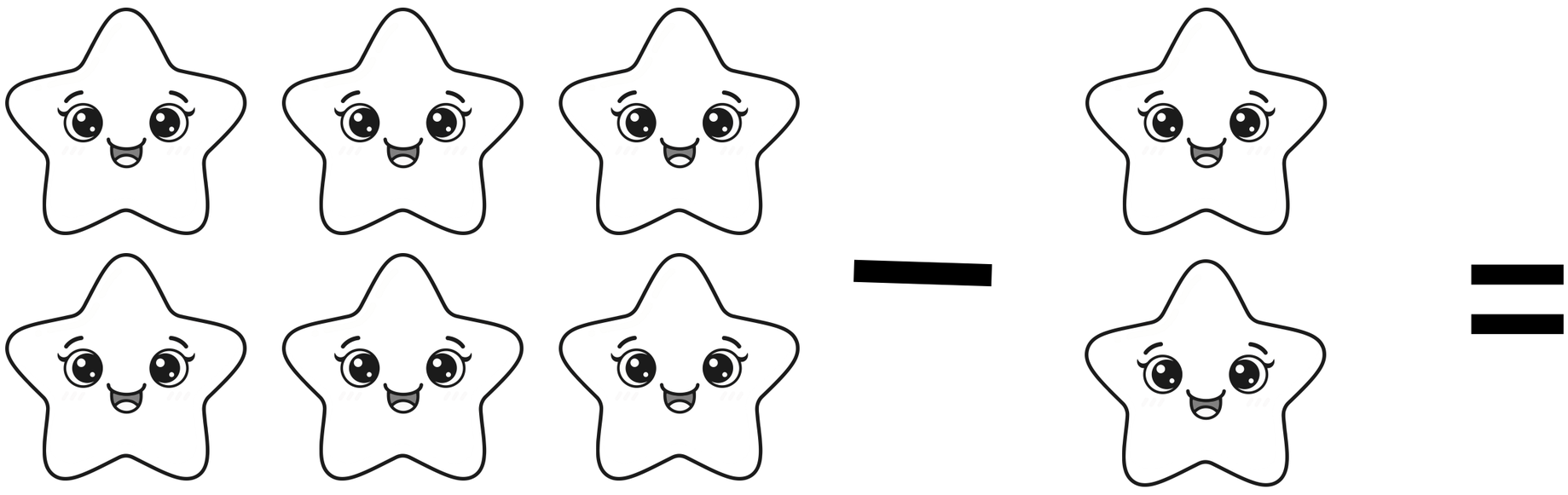

6 − 2 =

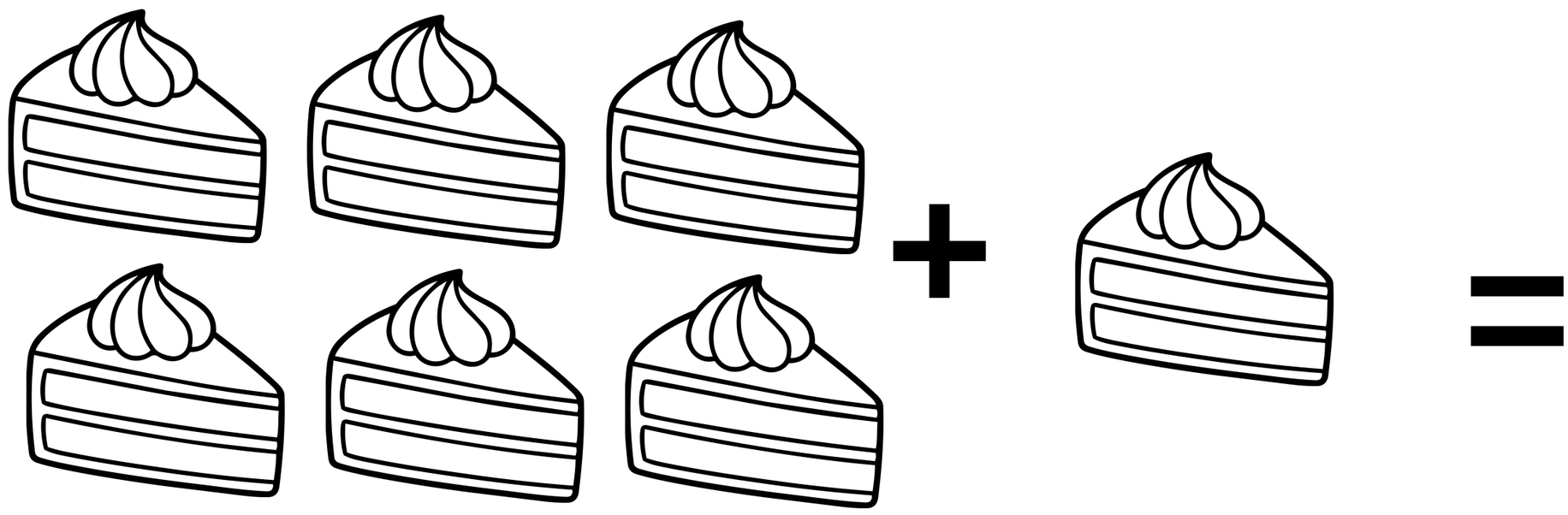

6 + 1 =