16 Rakamının içindeki arabaları ok işareti yönünde gidecekleri yere götürelim?

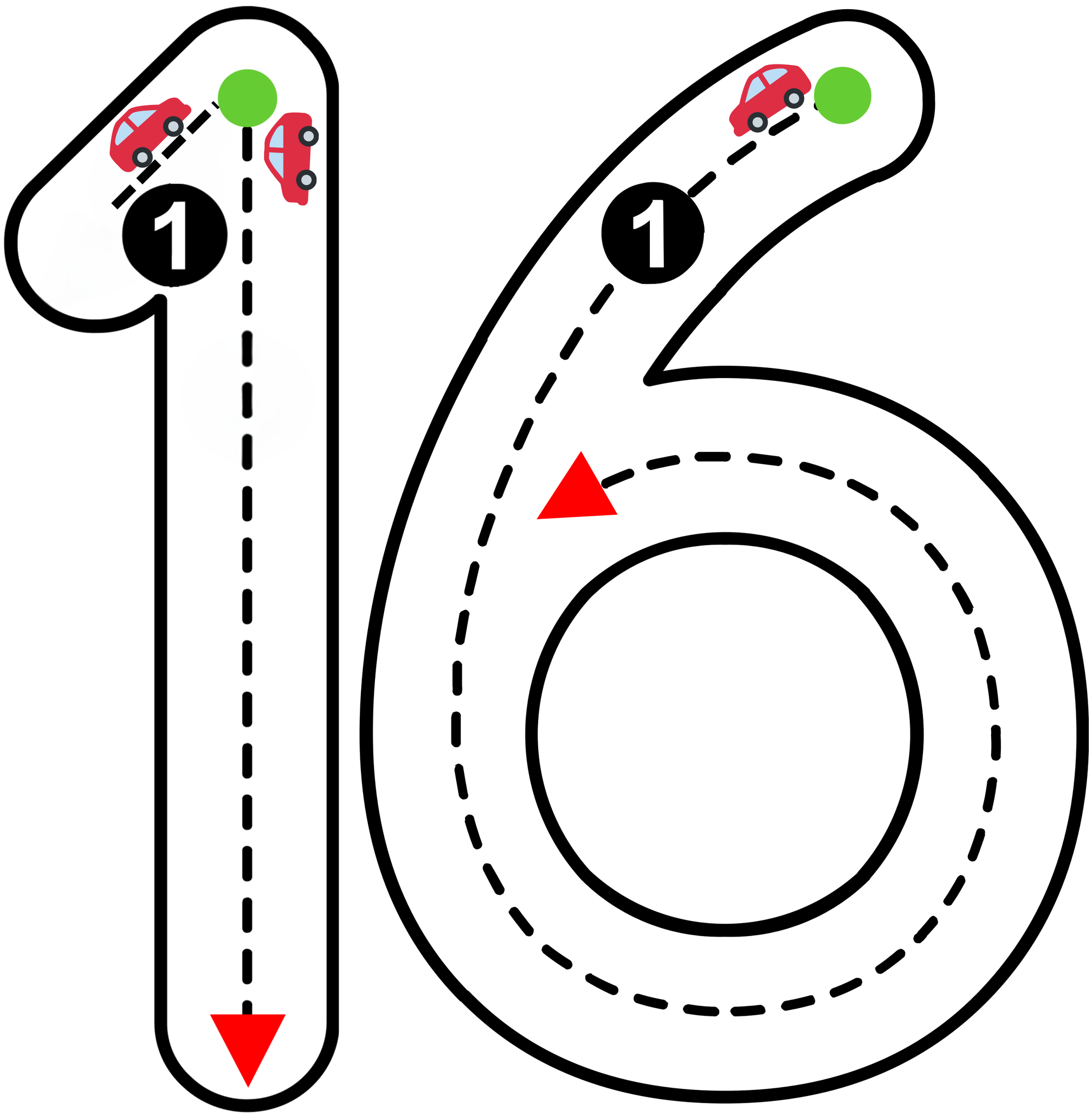

annenin okulu

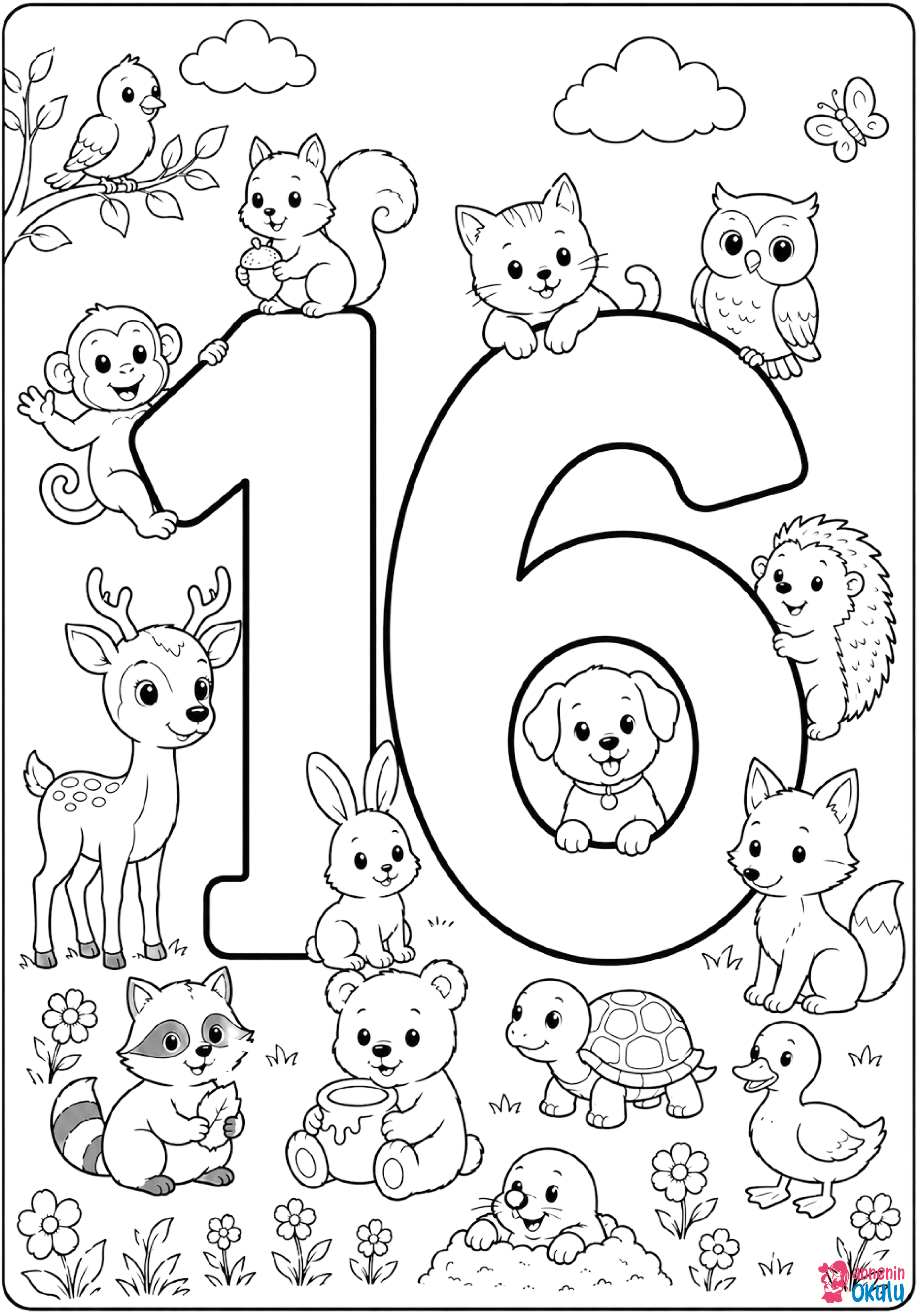
annenin okulu

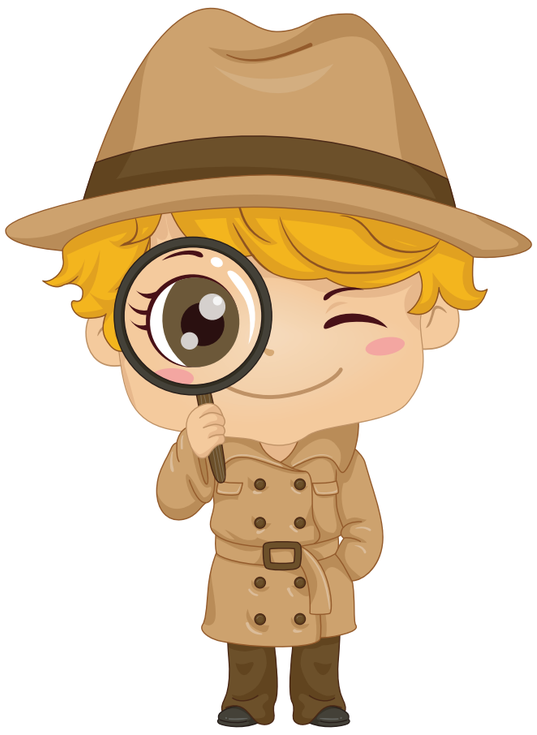

Aşağıdakilerden 16 yazan daireleri boyayalım.

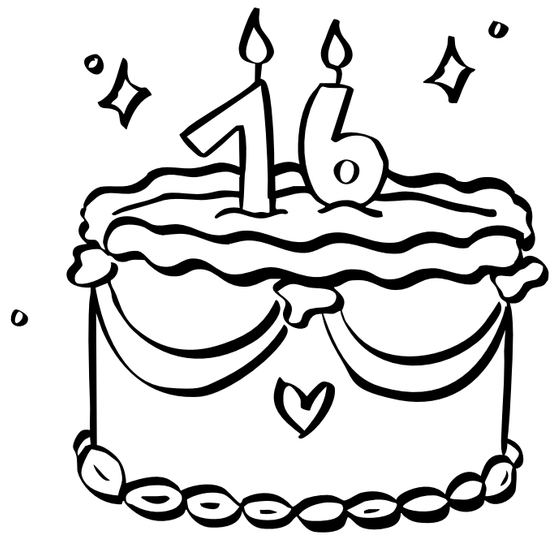

16 11 7 14 12

10 16 12 9 13

12 3 16 13 14

14 13 6 16 4

8 5 14 12 16

annenin okulu

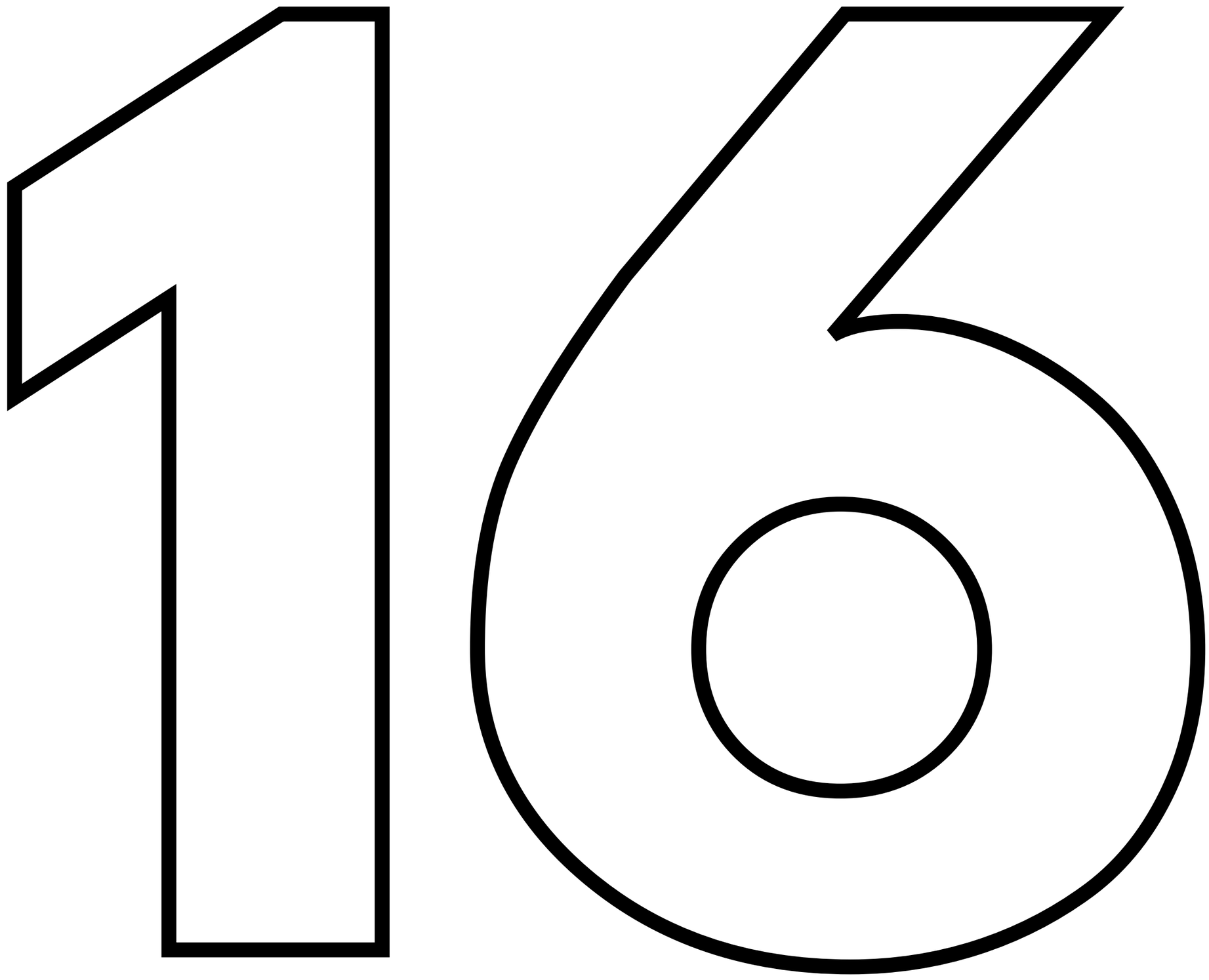

16 Rakamını kullanarak resim çizelim?

annenin okulu

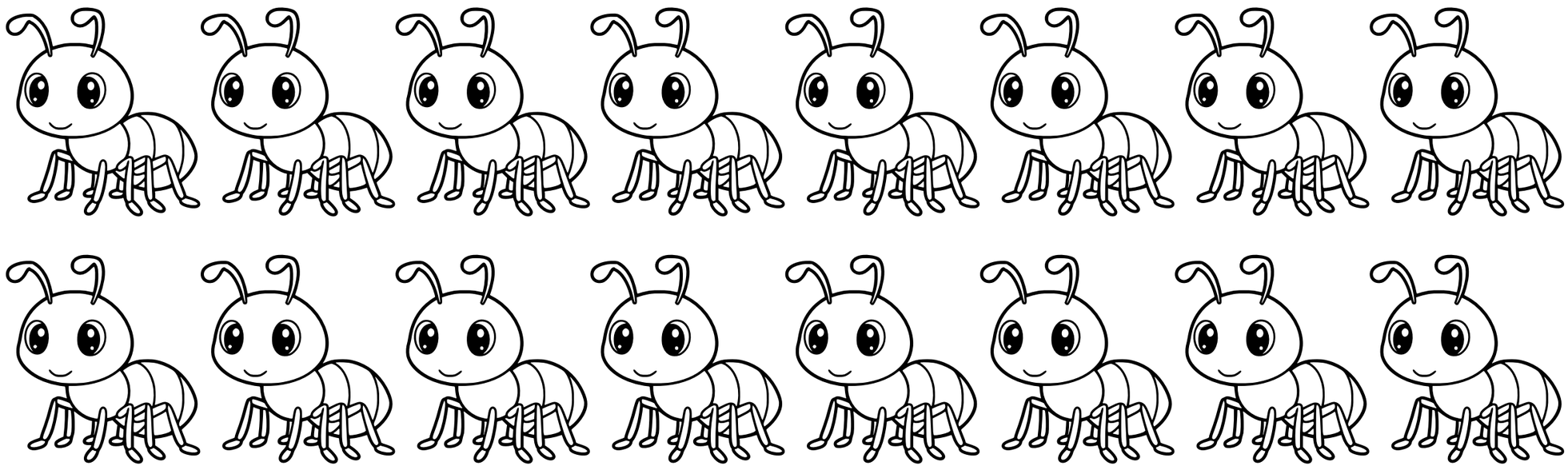

Aşağıda kaç tane karınca var?
Karıncaları boyayıp 16 rakamlarının çizgilerinden giderek tamamlayalım.

16

16 16 16 16 16 16

16 16 16 16 16 16

16 16 16 16 16 16

16 16 16 16 16 16

16 16 16 16 16 16

16 16 16 16 16 16

annenin okulu

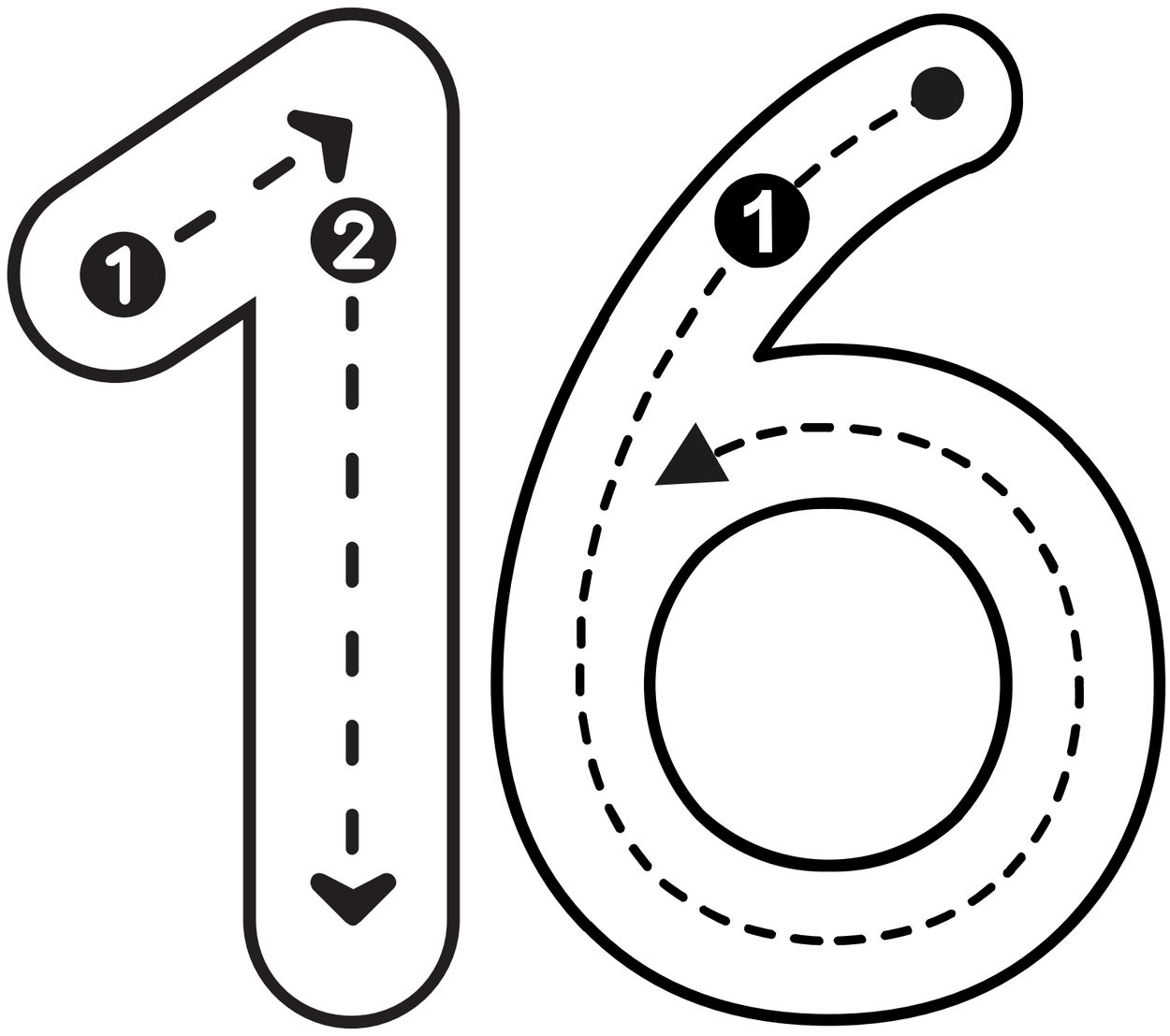

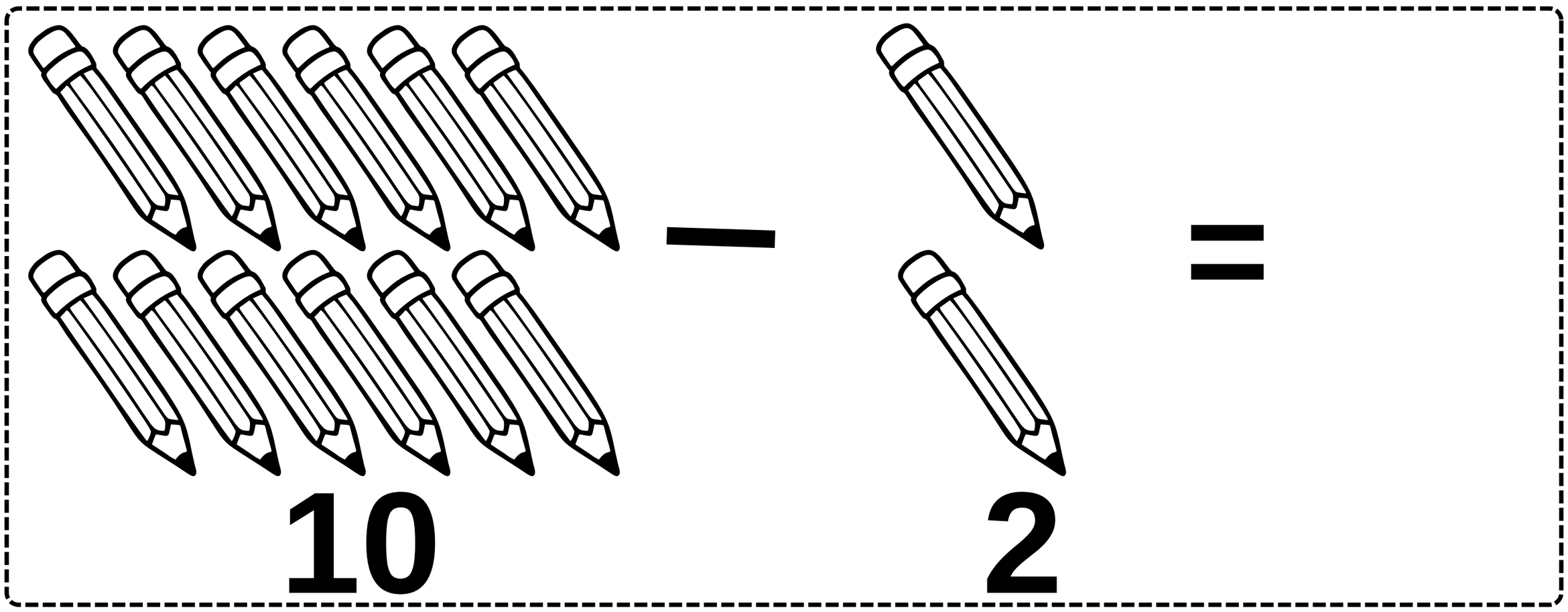

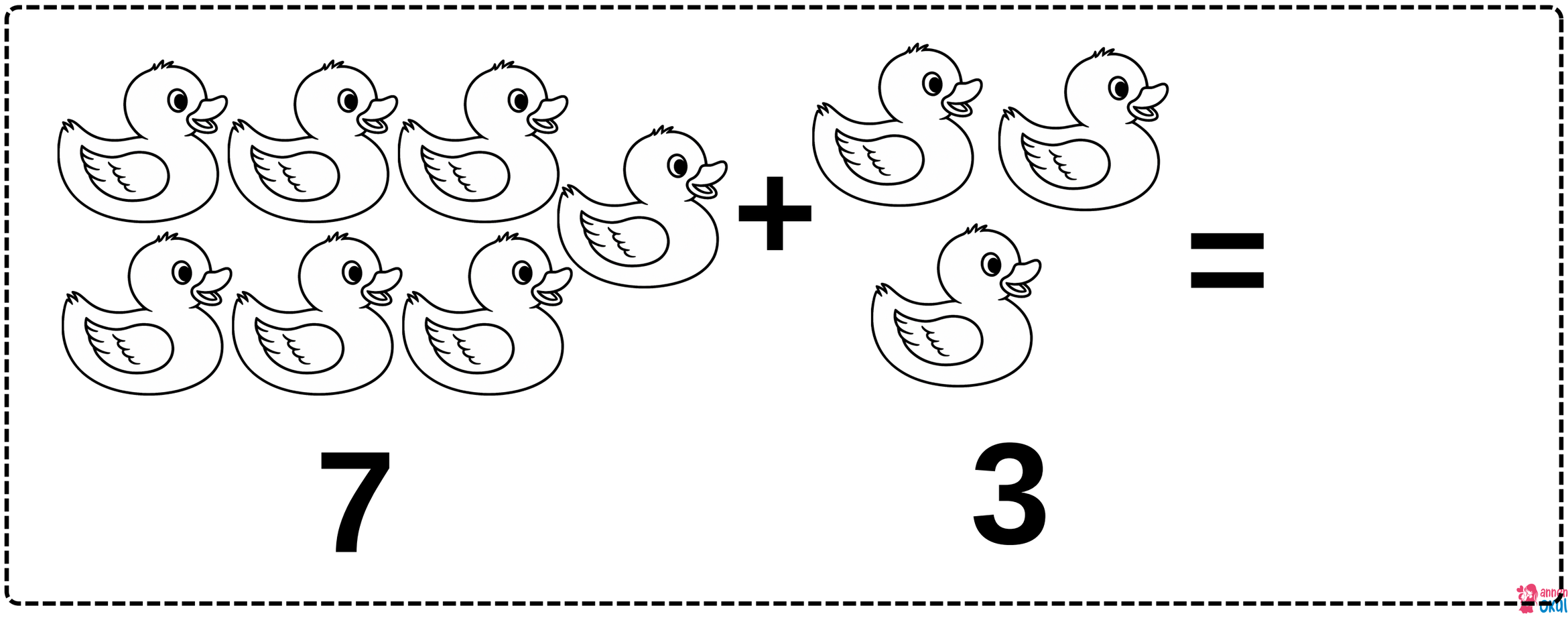

16 sayısının kesik çizgilerinin üzerinden kalem ile çizelim, toplama/çıkarma işlemlerini yapalım.