10 SAYISI

FLASH KARTLARI VE SLAYT GÖSTERİSİ

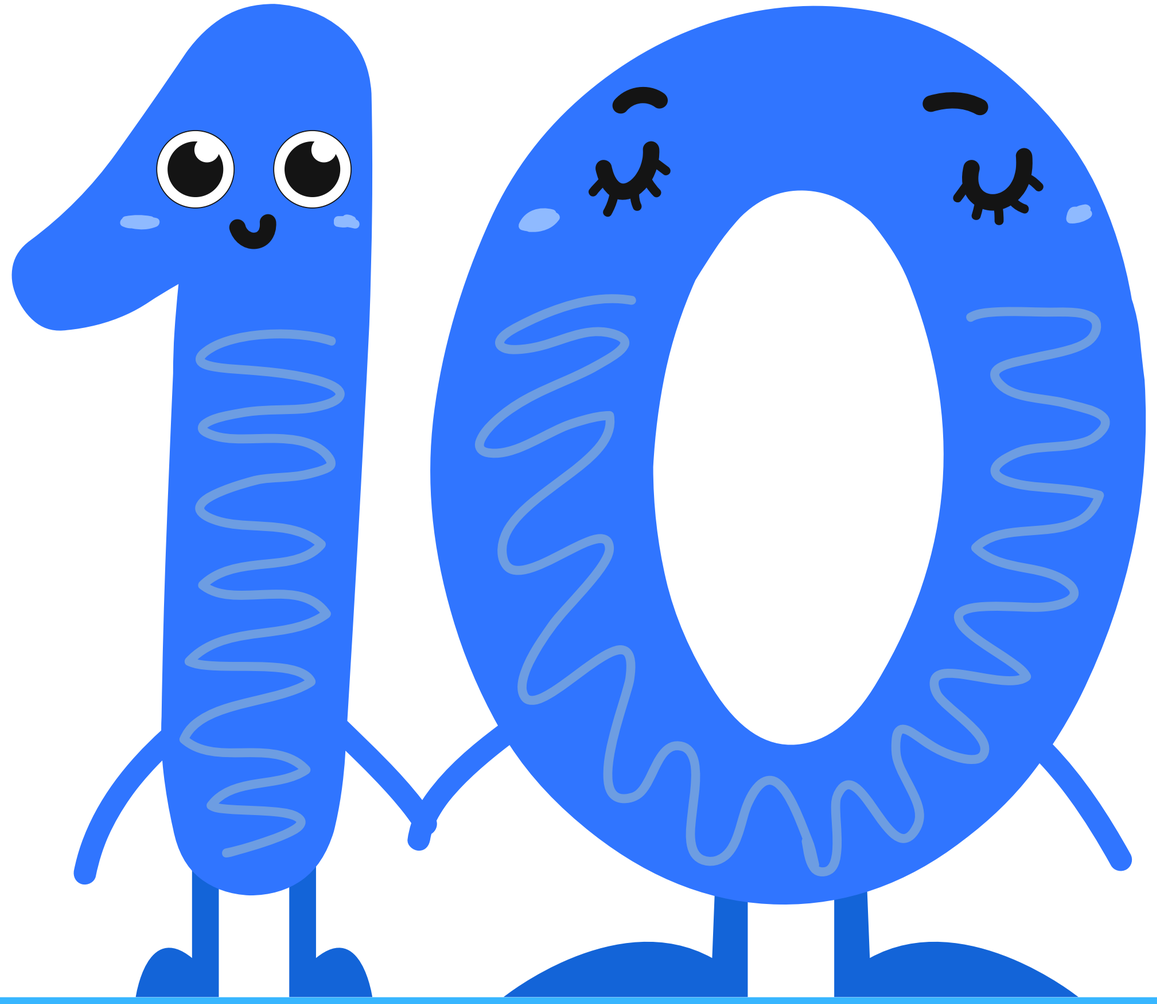

annenin okulu

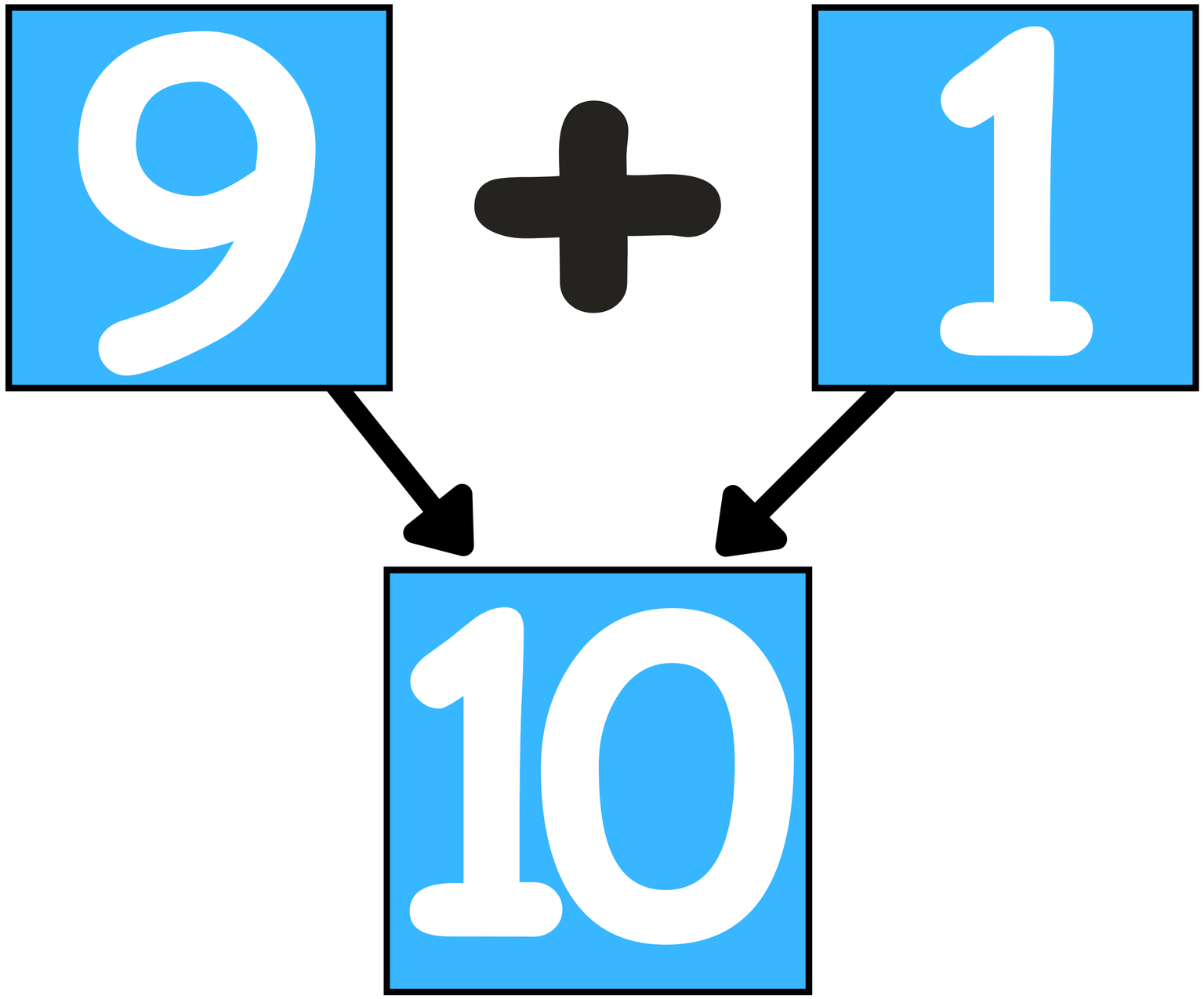

9 ve 1 Sayılarını topladığımız zaman 10 olur.

annenin okulu

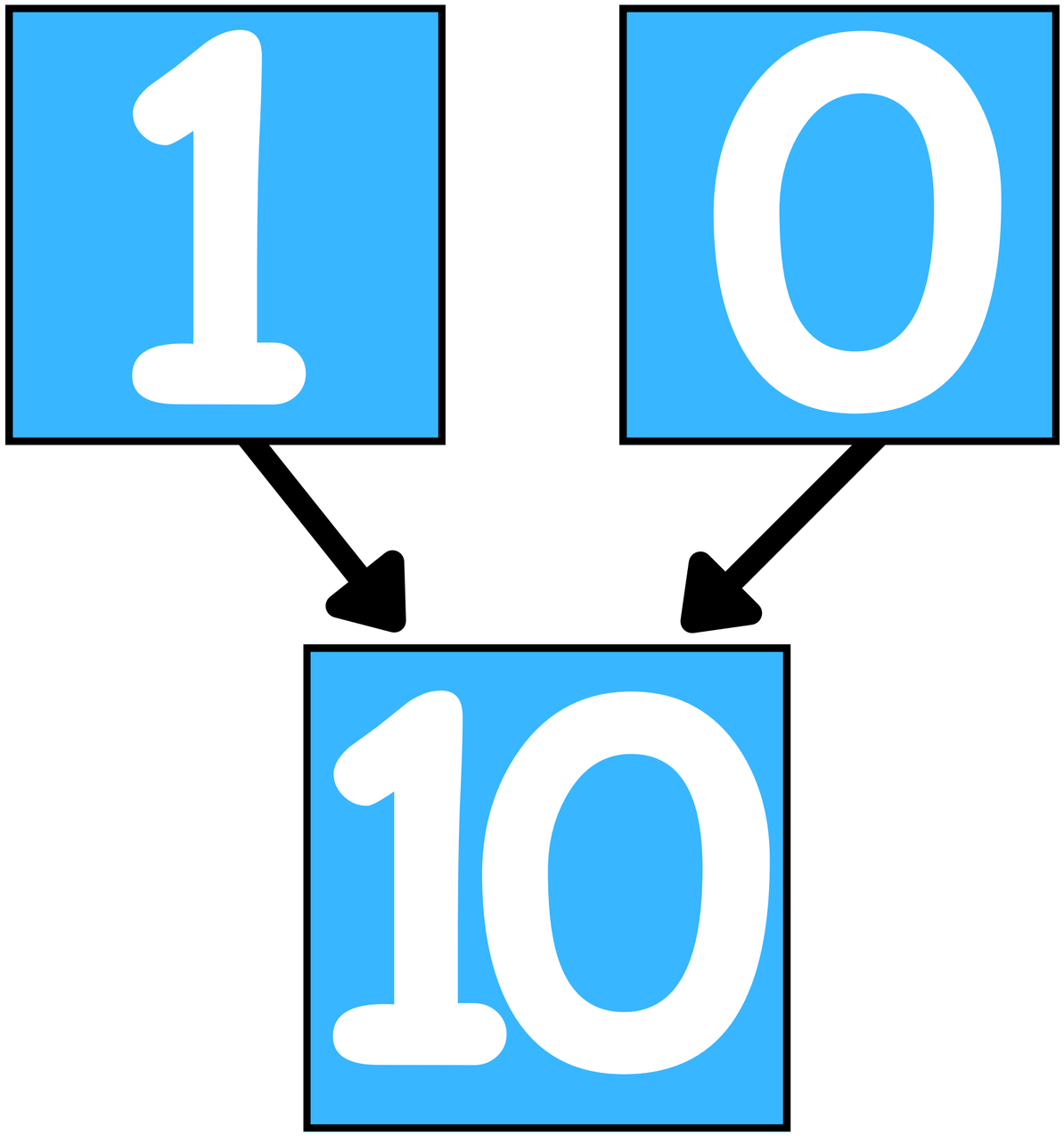

10 Sayısı iki sayının yan yana yazılmasıyla gösterilir.Bu sayılar 1 ve 0 sayılarıdır. Beraber okunduğu zaman 10 şeklinde okuruz.

annenin okulu

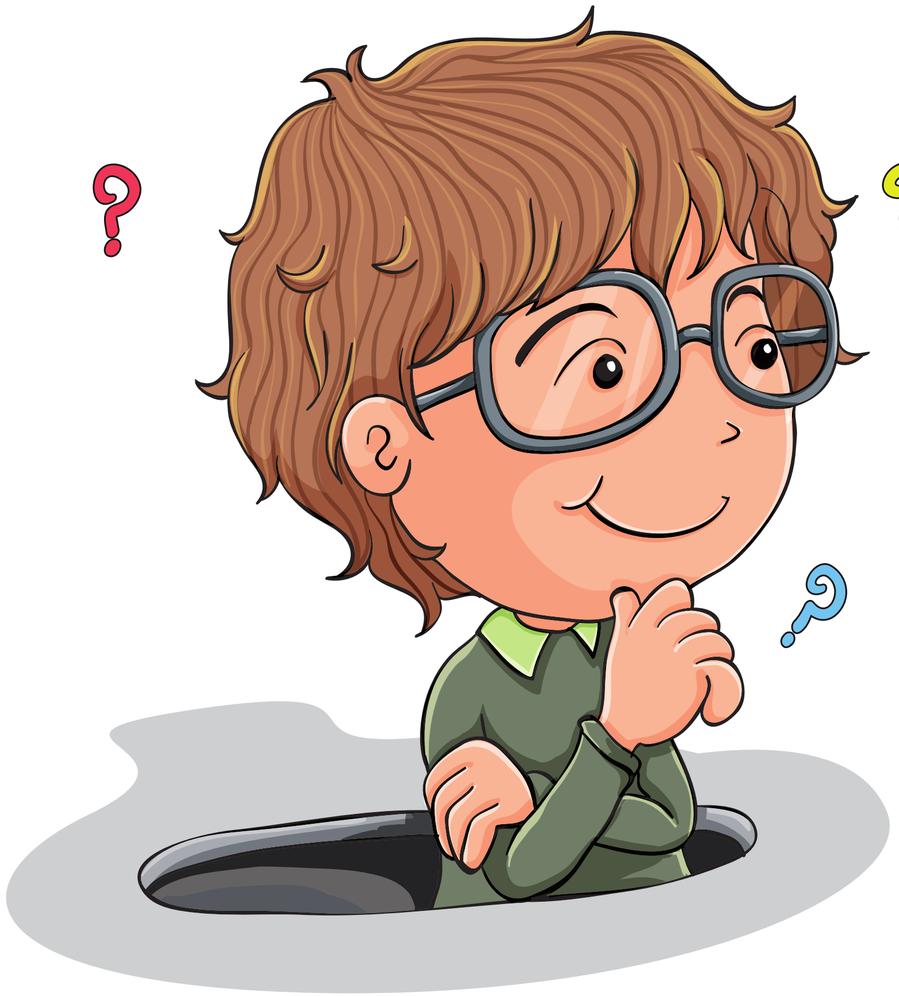

Peki 10 sayısı ile şimdiye kadar öğrendiğimiz diğer sayıları toplarsak ne olur?

annenin okulu

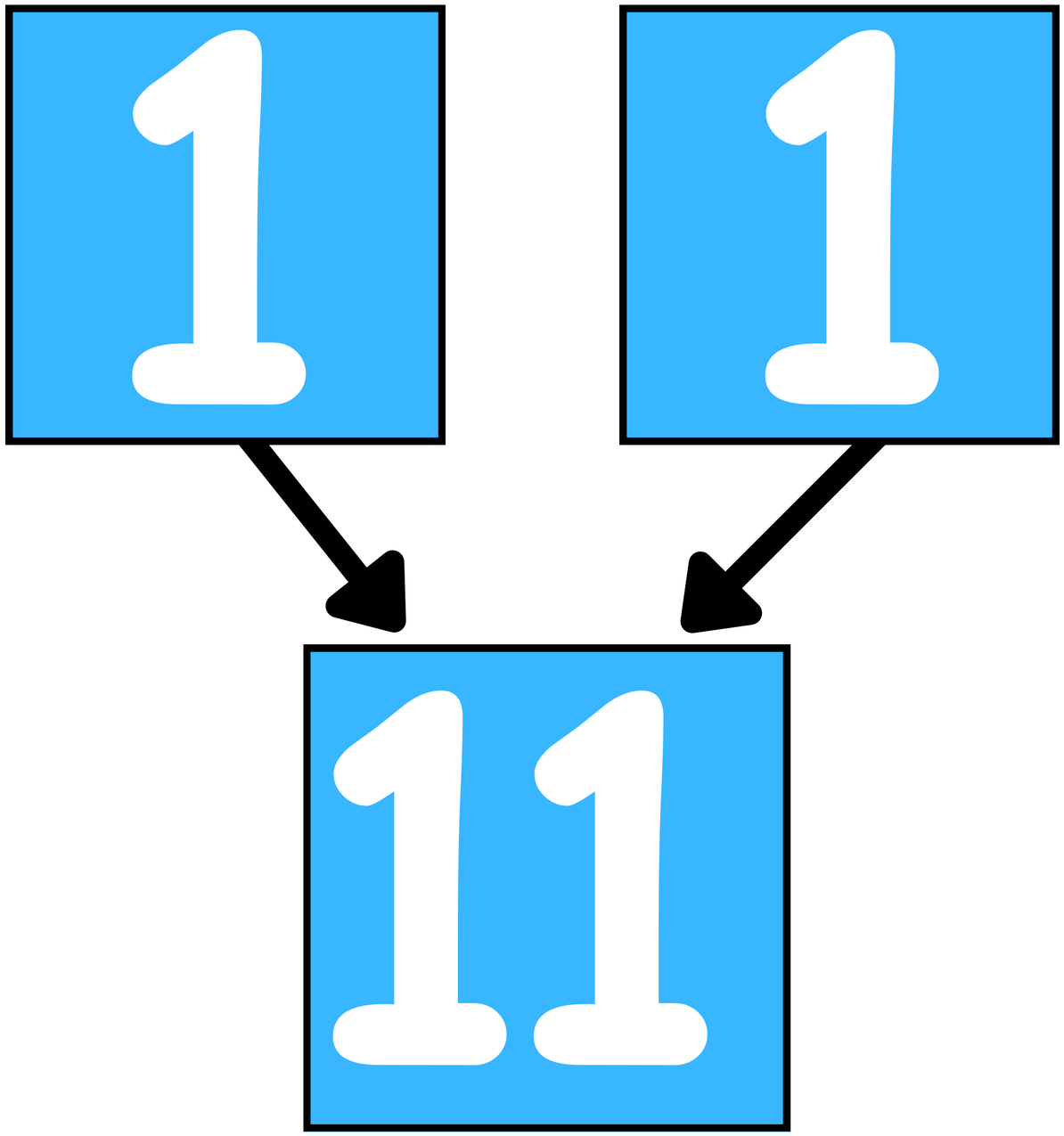

10 Sayısına 1 sayısı eklendiğinde 11 olur ve 1 ile 1 sayısını yan yana yazdığımız zaman 11 şeklinde okunur.

annenin okulu

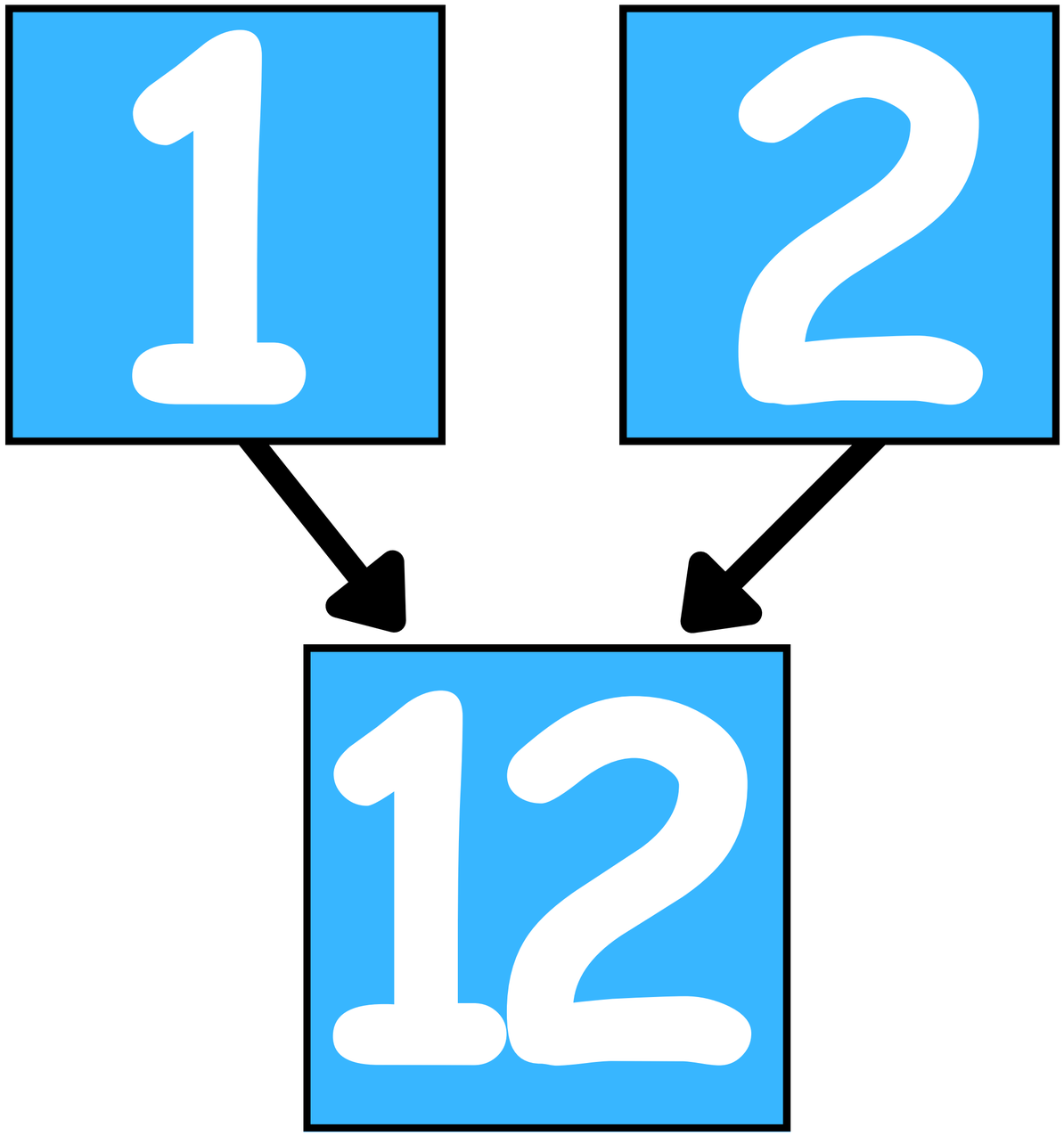

10 Sayısına 2 sayısı eklendiğinde 12 olur ve 1 ile 2 sayısını yan yana yazdığımız zaman 12 şeklinde okunur.

annenin okulu

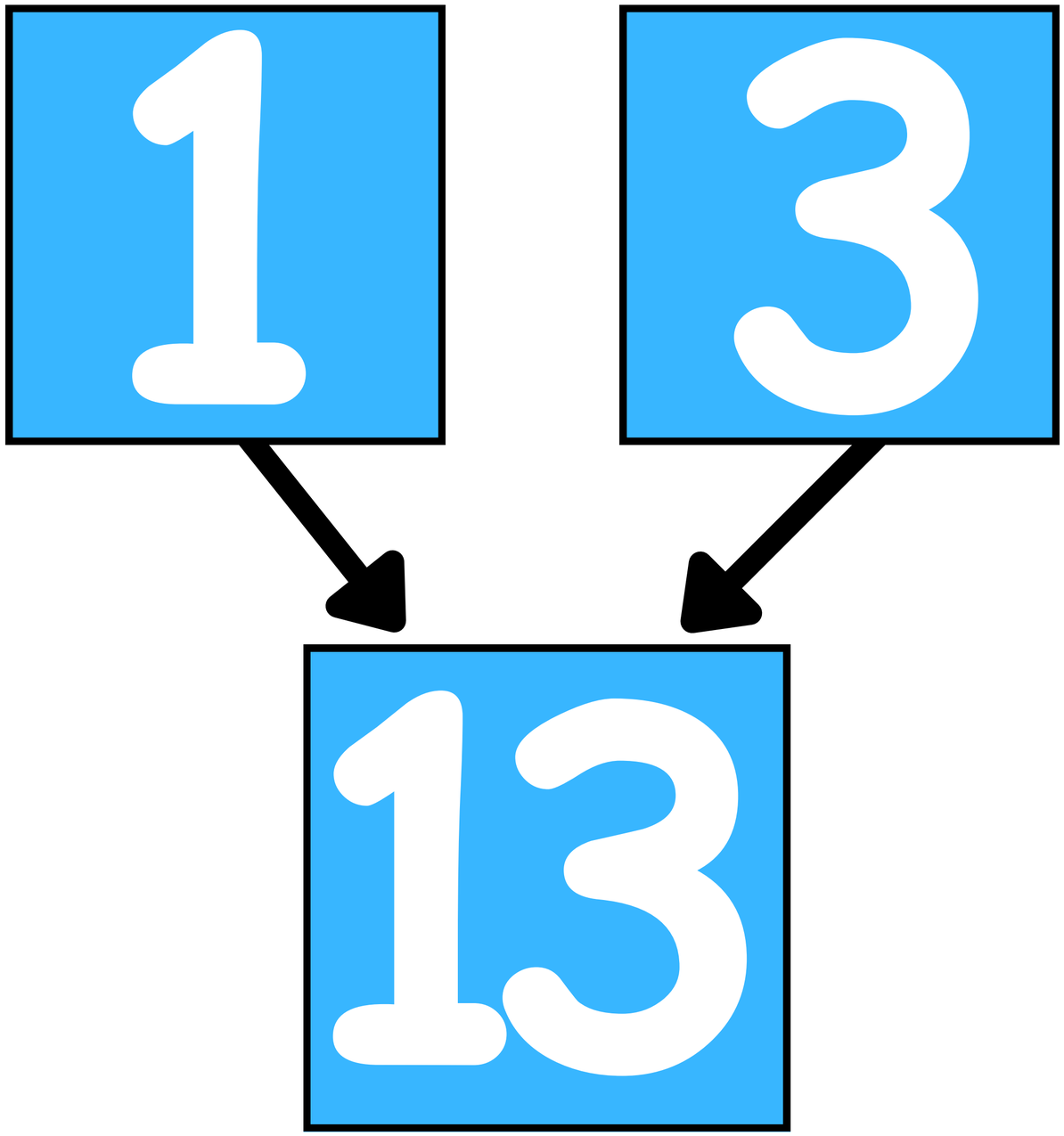

10 Sayısına 3 sayısı eklendiğinde 13 olur ve 1 ile 3 sayısını yan yana yazdığımız zaman 13 şeklinde okunur.

annenin okulu

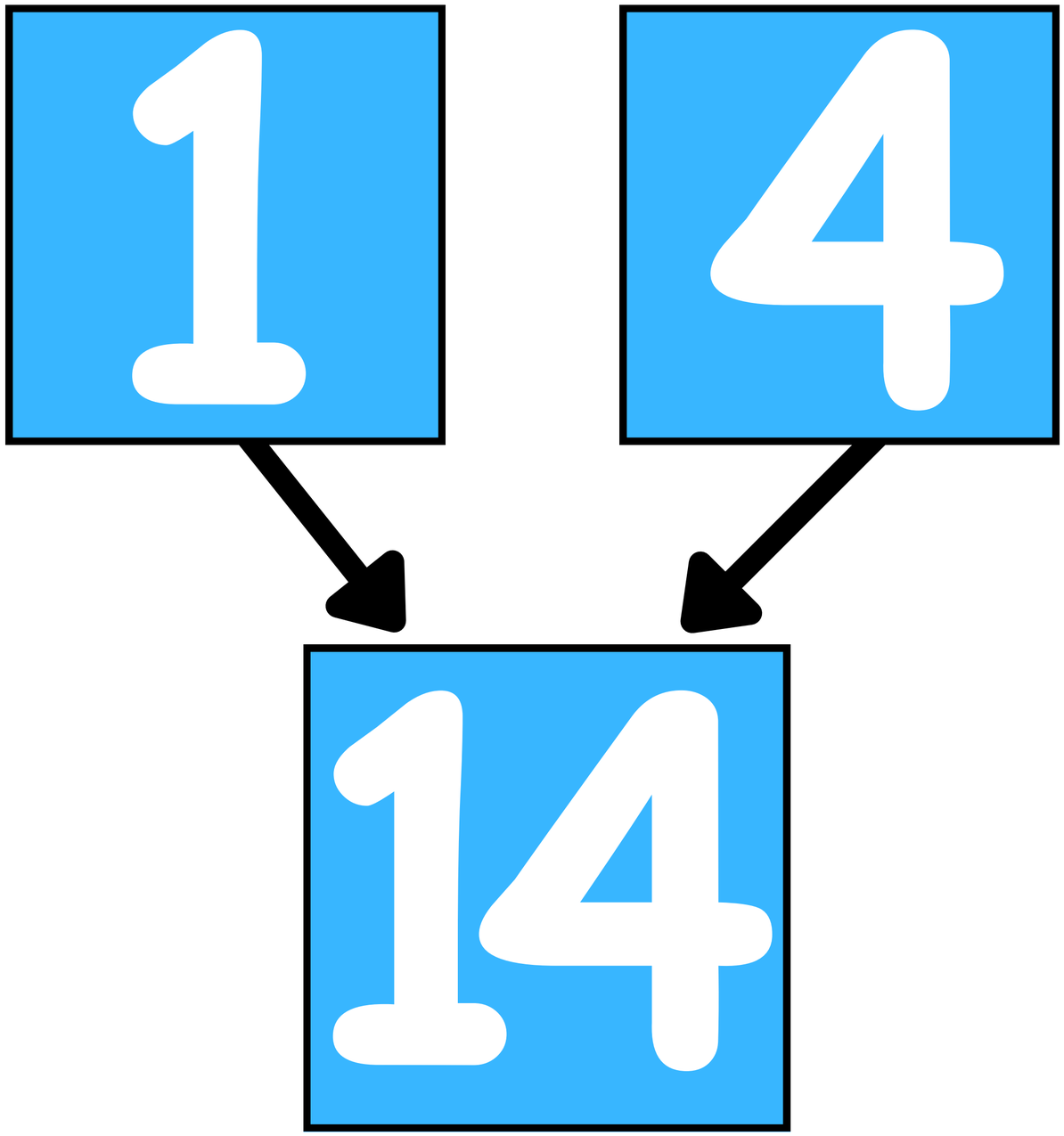

10 Sayısına 4 sayısı eklendiğinde 14 olur ve 1 ile 4 sayısını yan yana yazdığımız zaman 14 şeklinde okunur.

annenin okulu

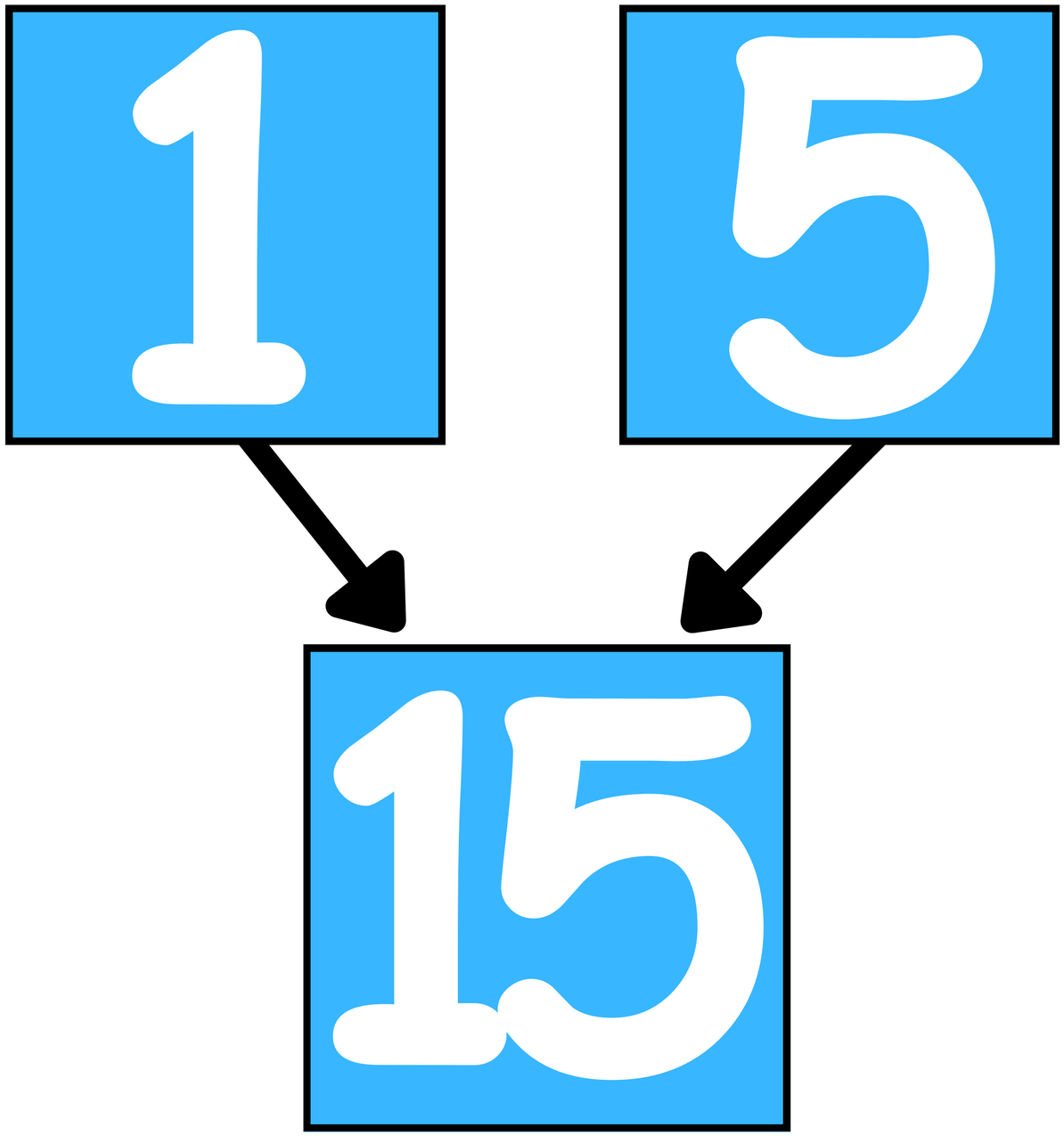

10 Sayısına 5 sayısı eklendiğinde 15 olur ve 1 ile 5 sayısını yan yana yazdığımız zaman 15 şeklinde okunur.

annenin okulu

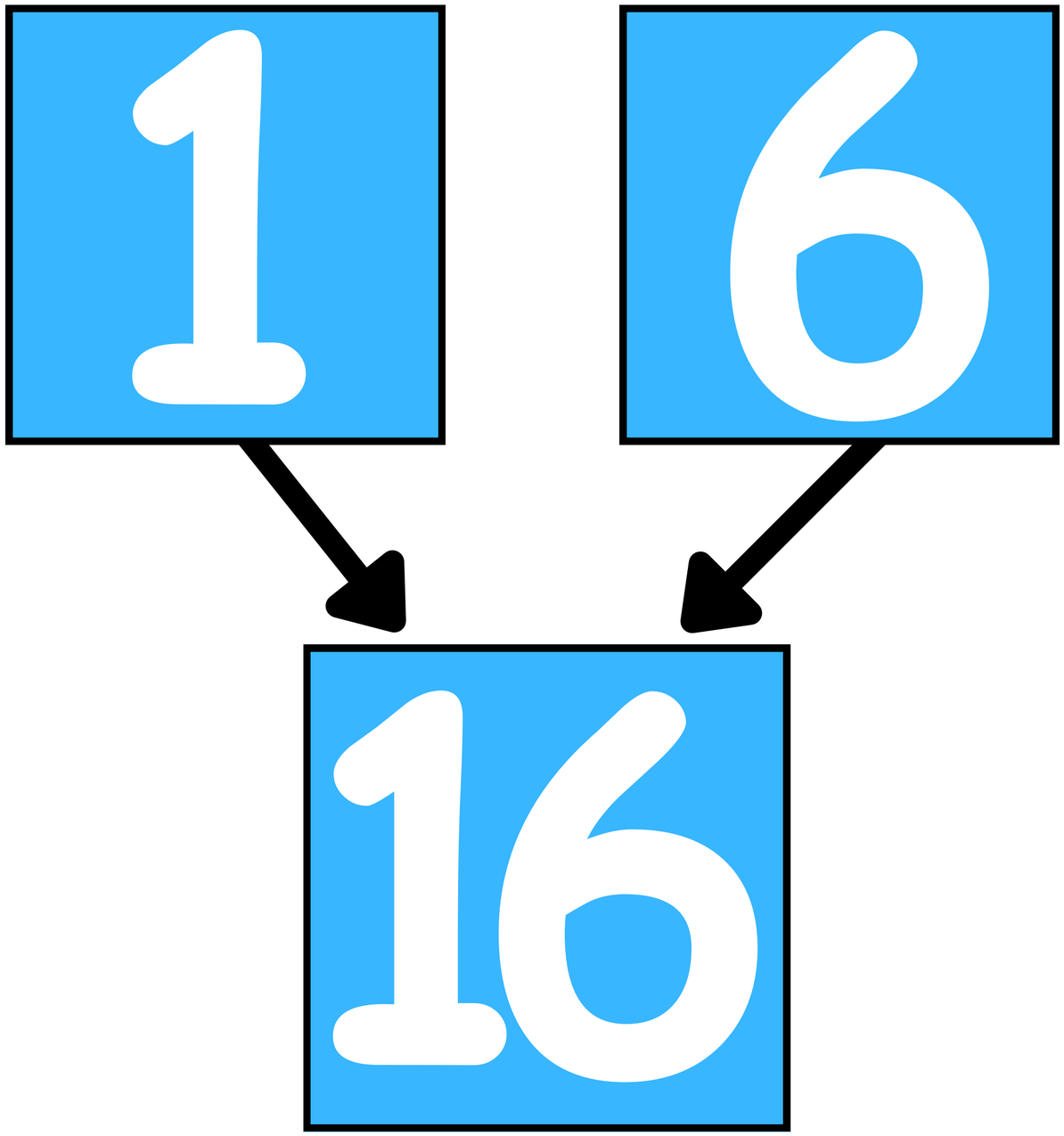

10 Sayısına 6 sayısı eklendiğinde 16 olur ve 1 ile 6 sayısını yan yana yazdığımız zaman 16 şeklinde okunur.

annenin okulu

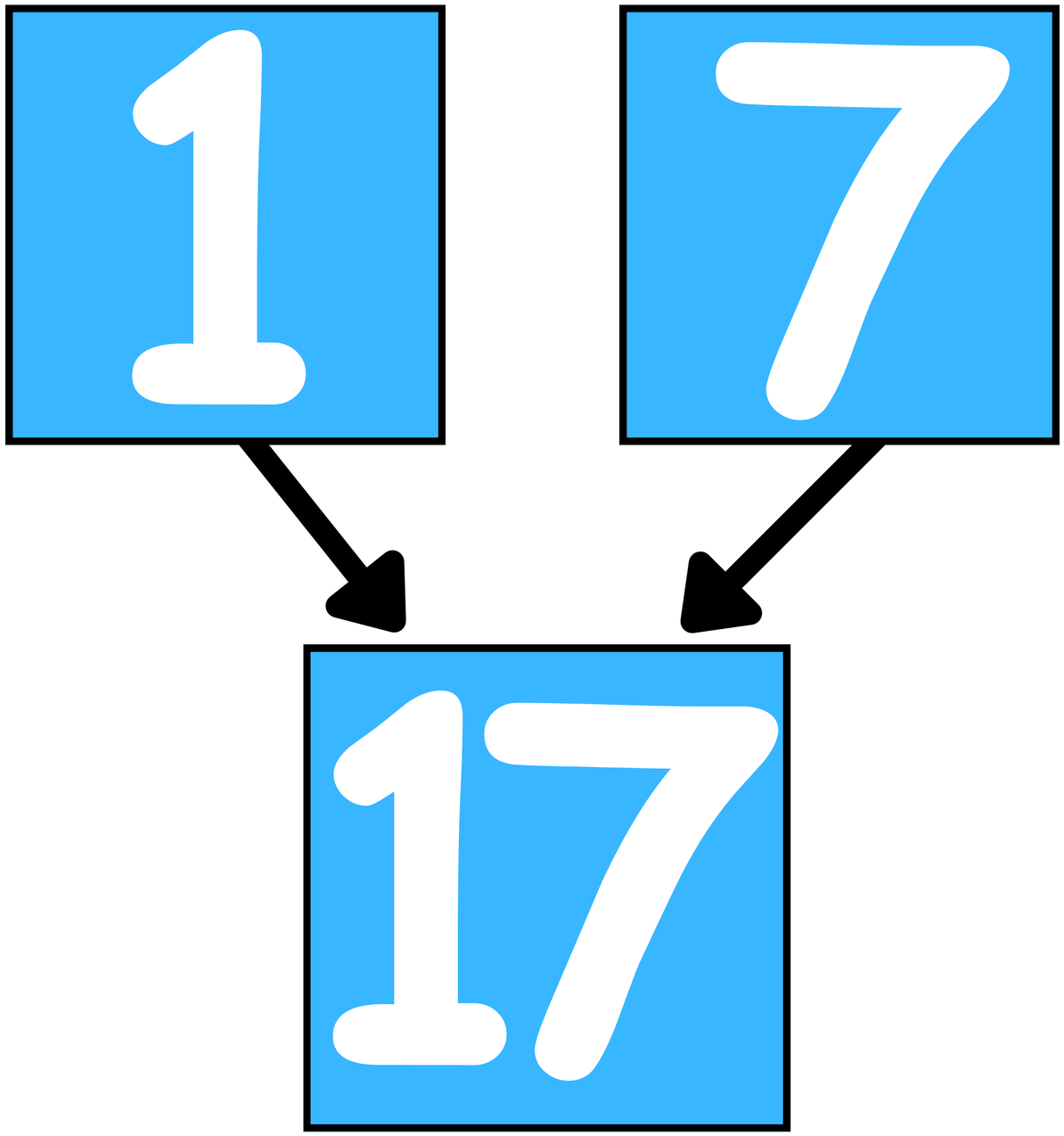

10 Sayısına 7 sayısı eklendiğinde 17 olur ve 1 ile 7 sayısını yan yana yazdığımız zaman 17 şeklinde okunur.

annenin okulu

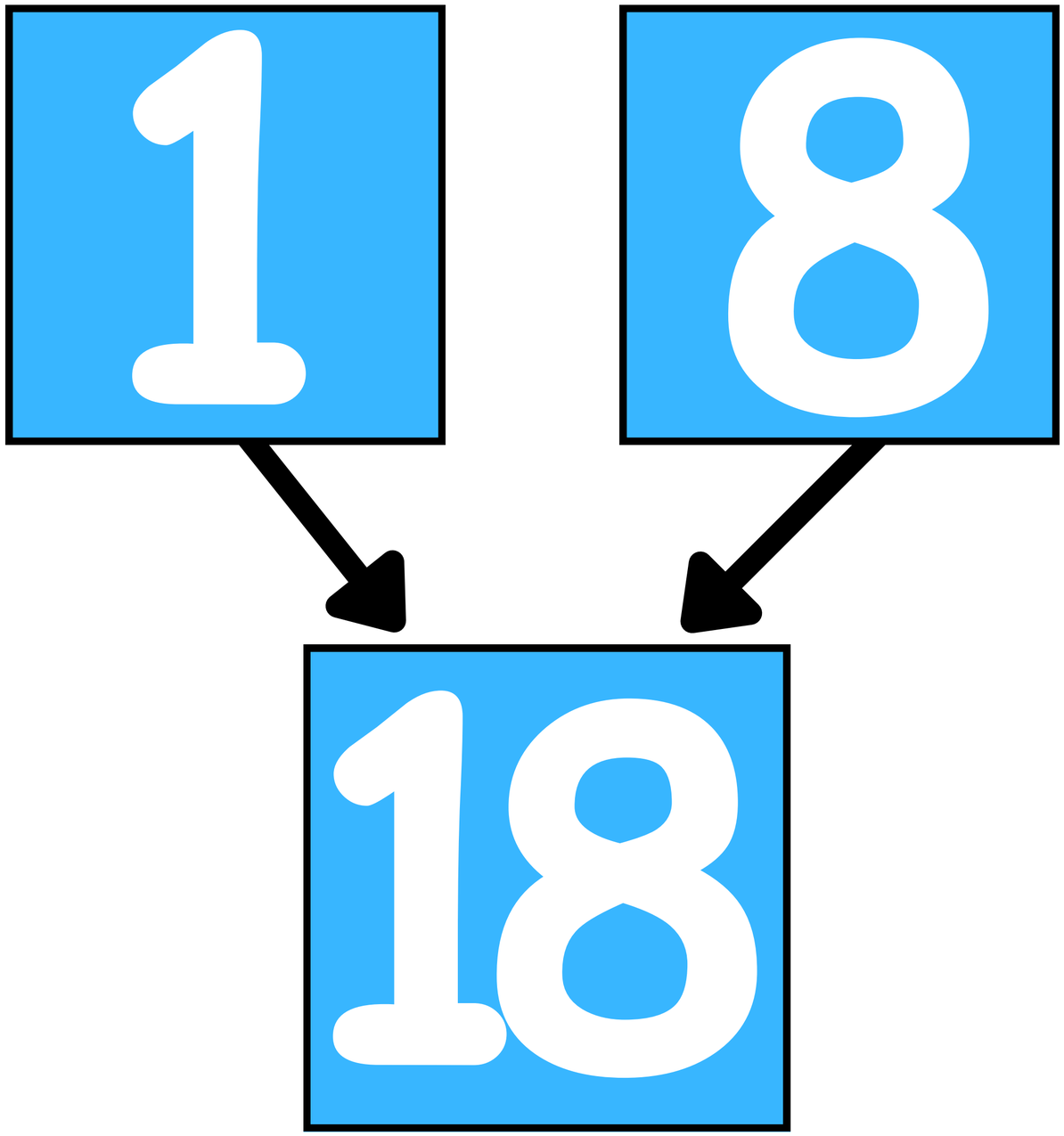

10 Sayısına 8 sayısı eklendiğinde 18 olur ve 1 ile 8 sayısını yan yana yazdığımız zaman 18 şeklinde okunur.

annenin okulu

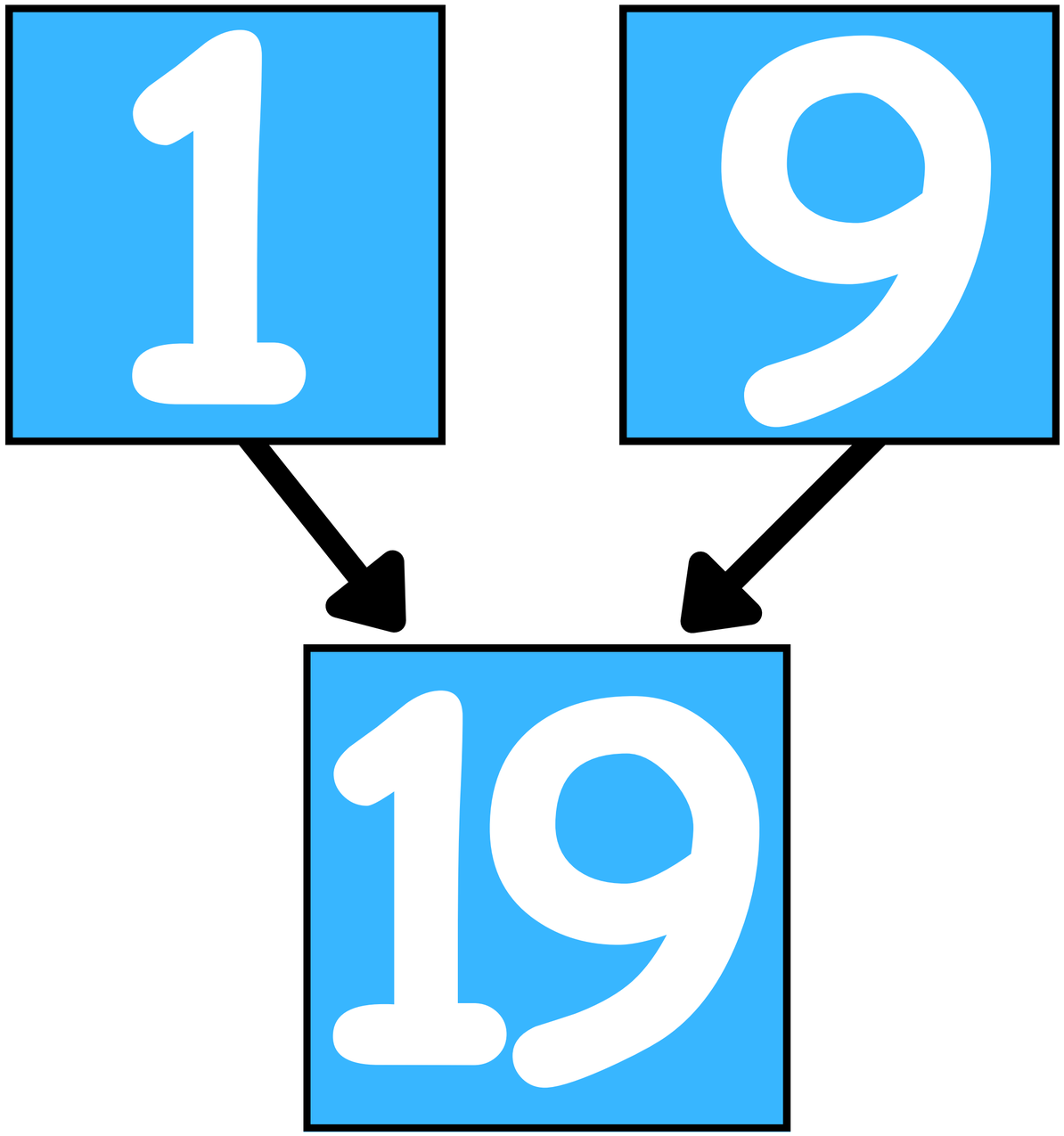

10 Sayısına 9 sayısı eklendiğinde 19 olur ve 1 ile 9 sayısını yan yana yazdığımız zaman 19 şeklinde okunur.

annenin okulu

10

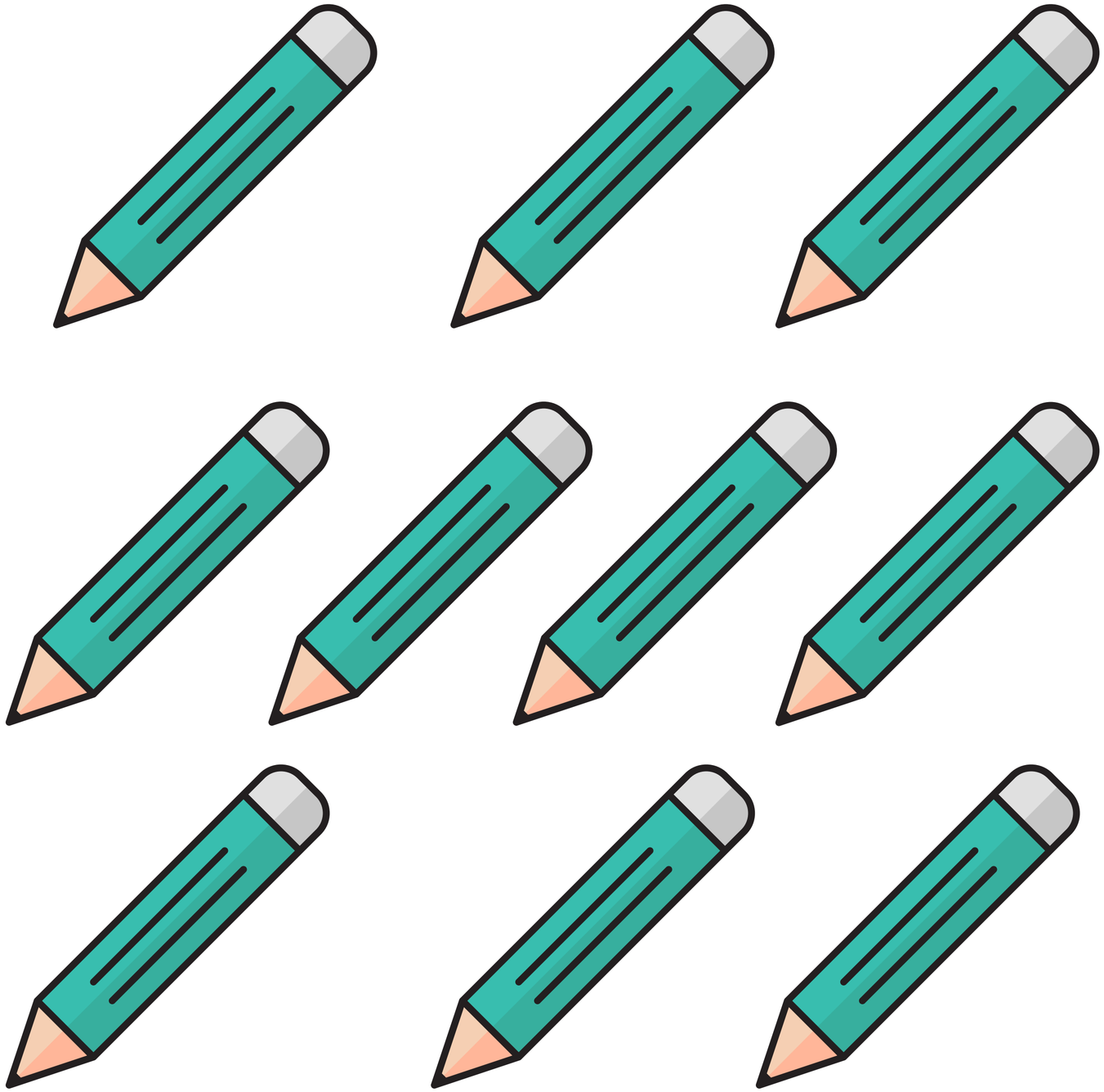

annenin okulu

10

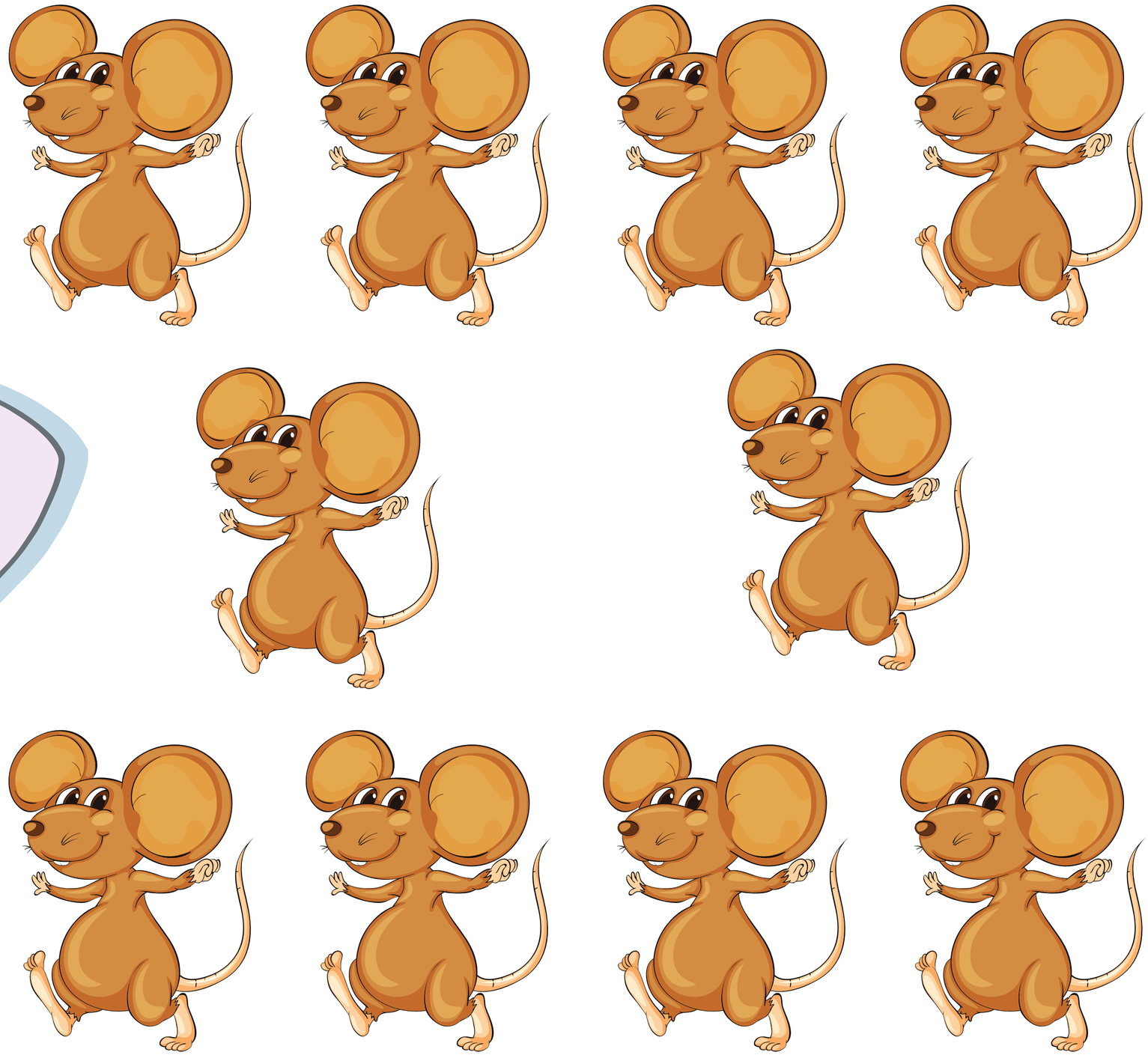

annenin okulu

10

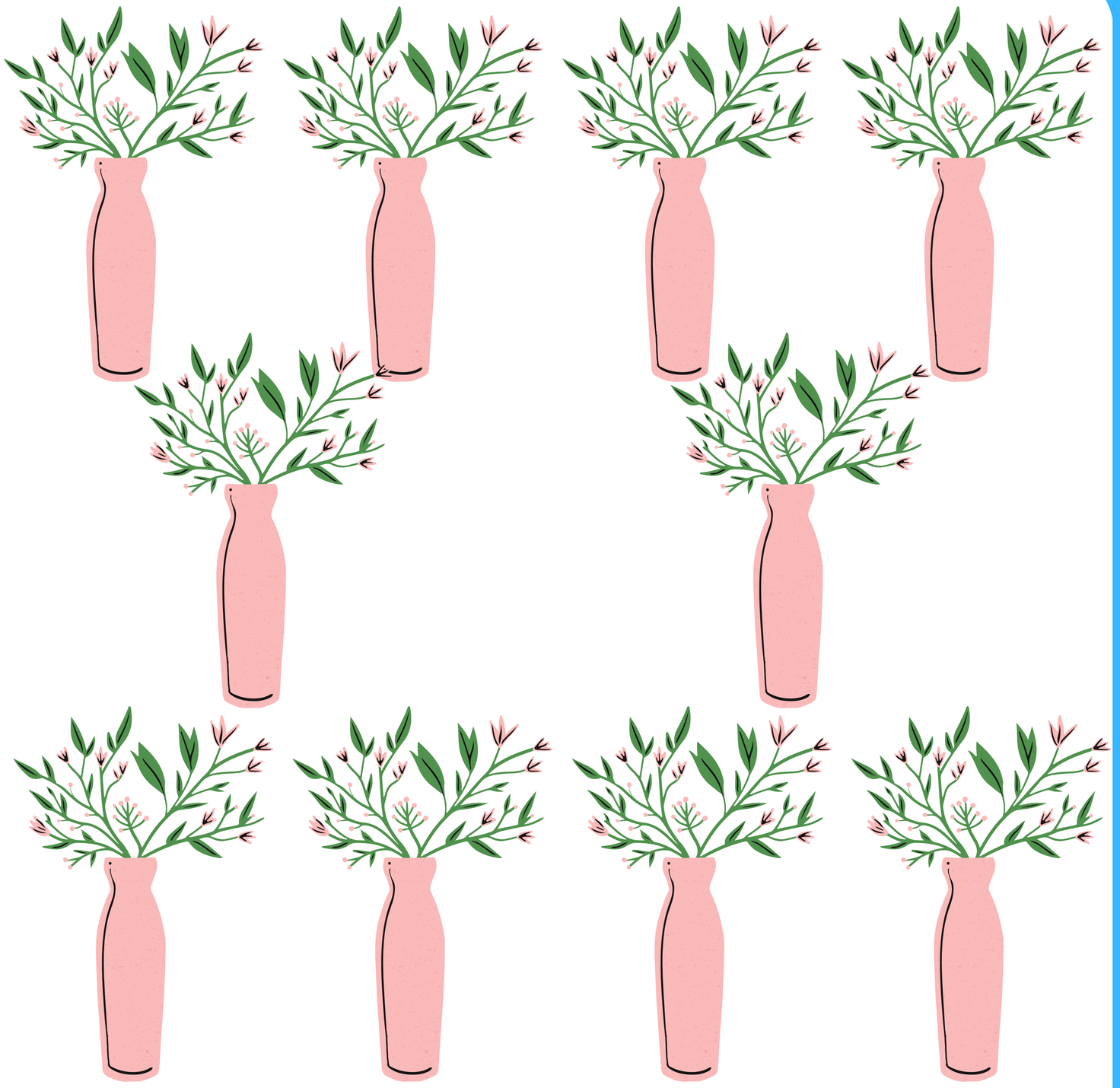

annenin okulu

Aşağıda 10 tane olanları bulur musun?

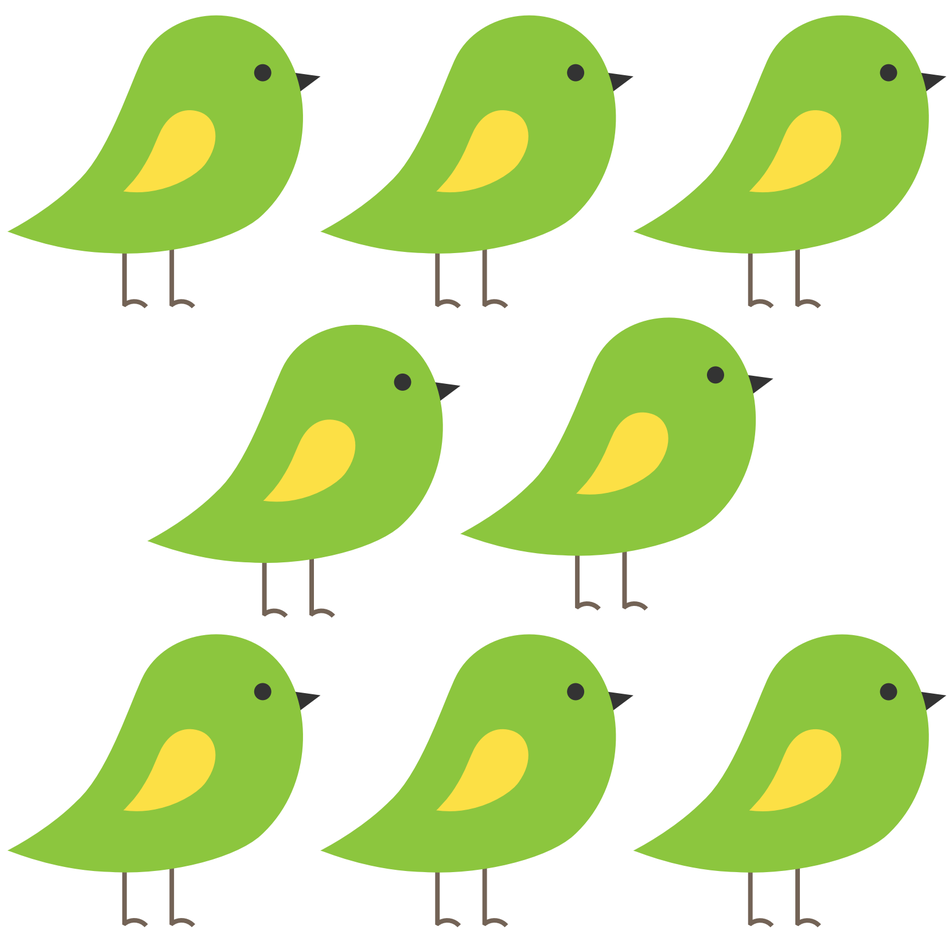

1

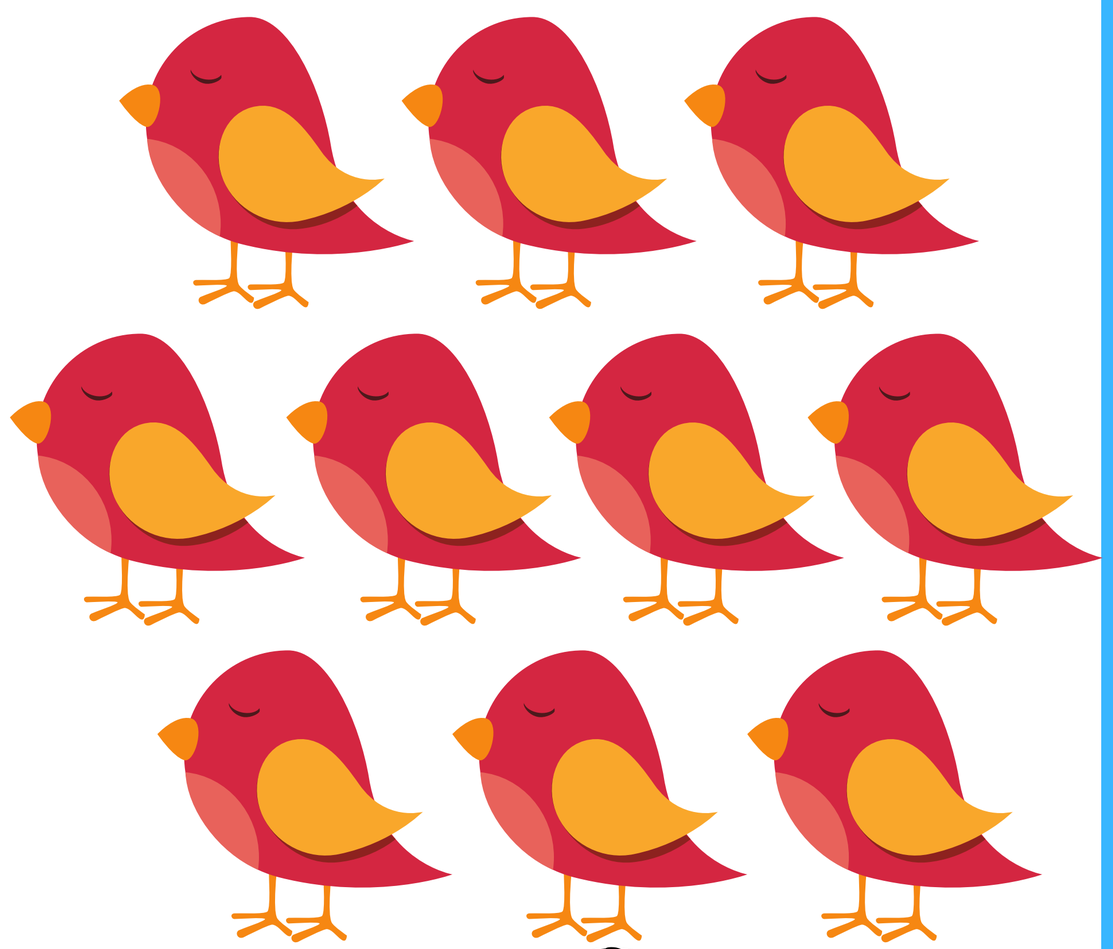

2

annenin okulu

Aşağıda 10 tane olanları bulur musun?

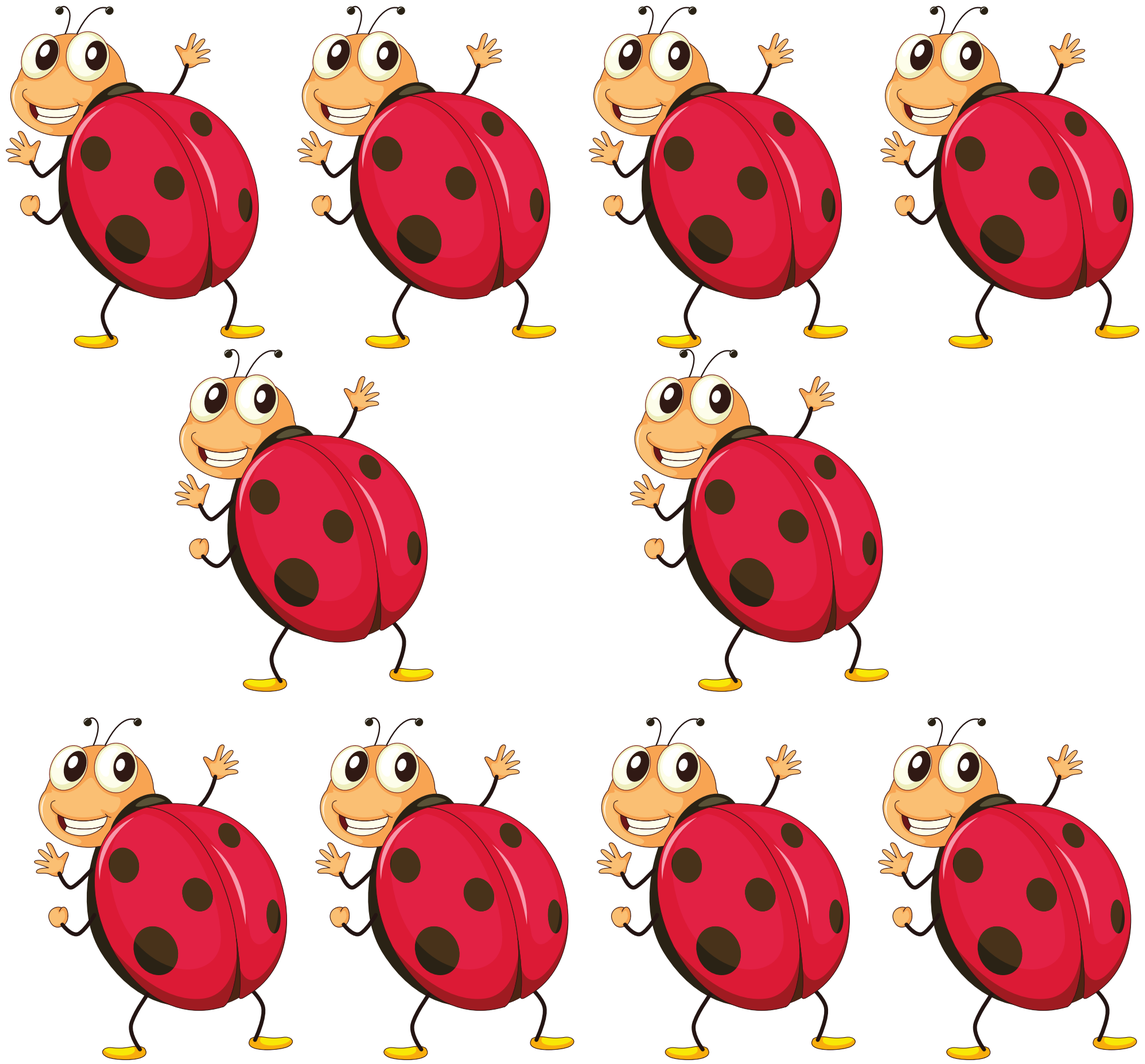

1

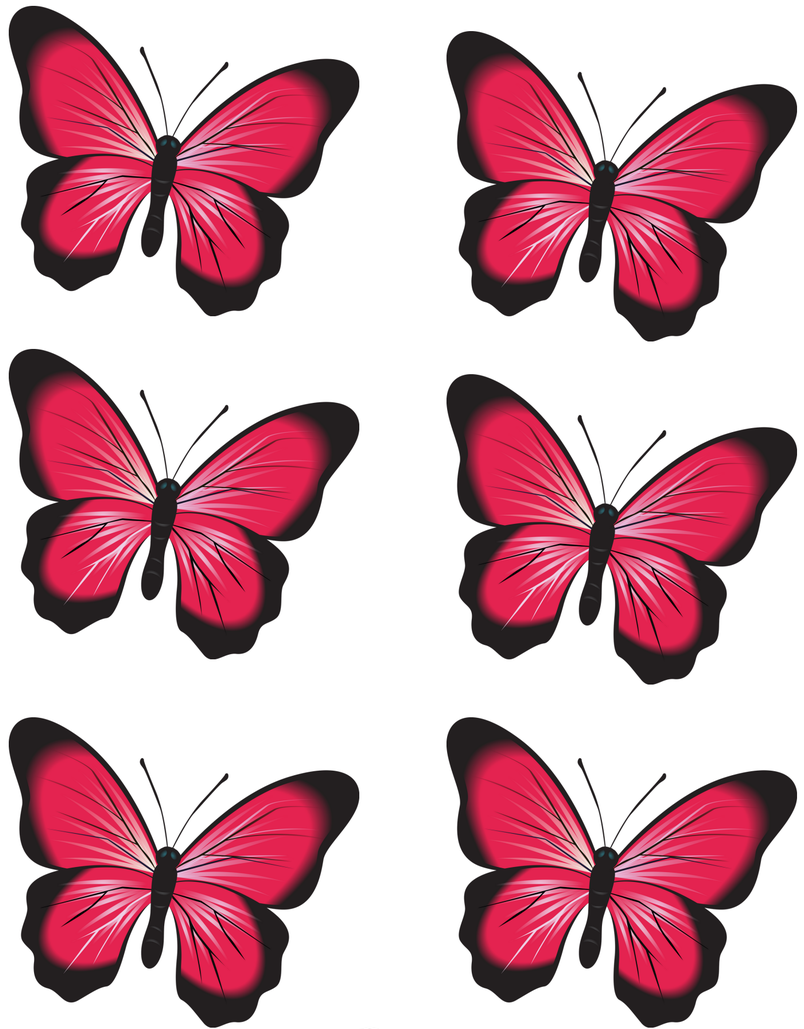

2

annenin okulu

Aşağıda 10 tane olanları bulur musun?

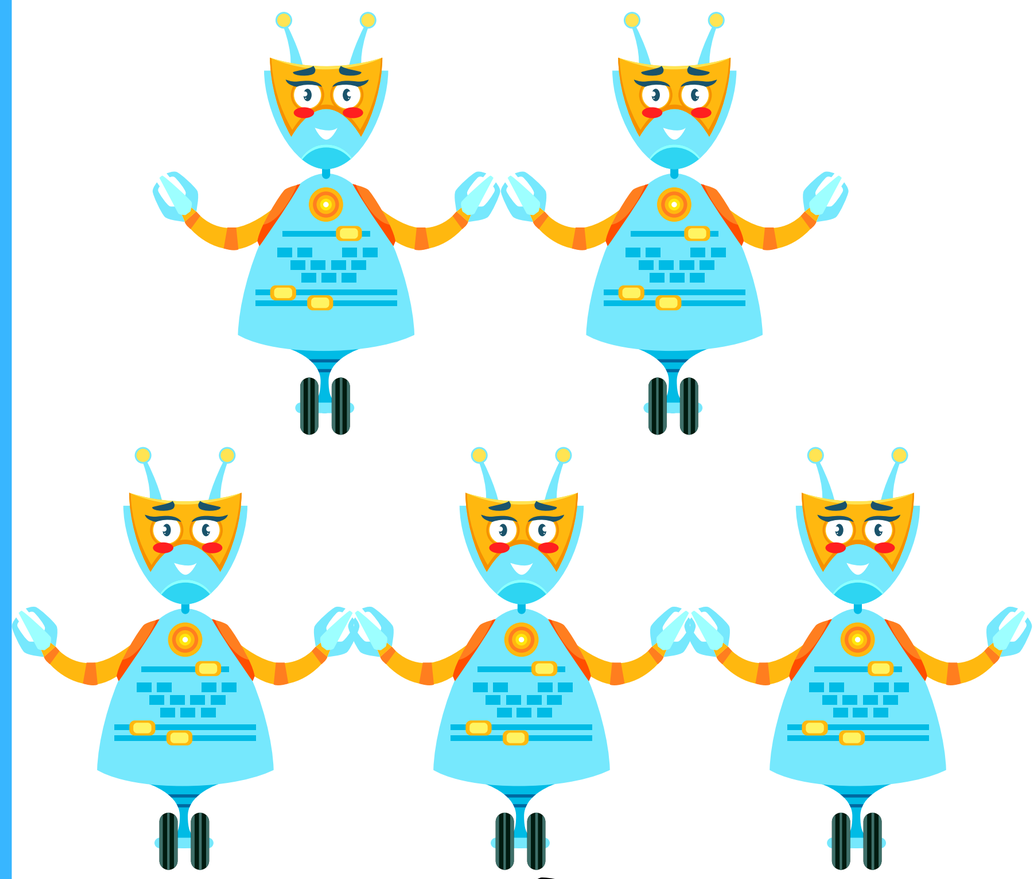

1

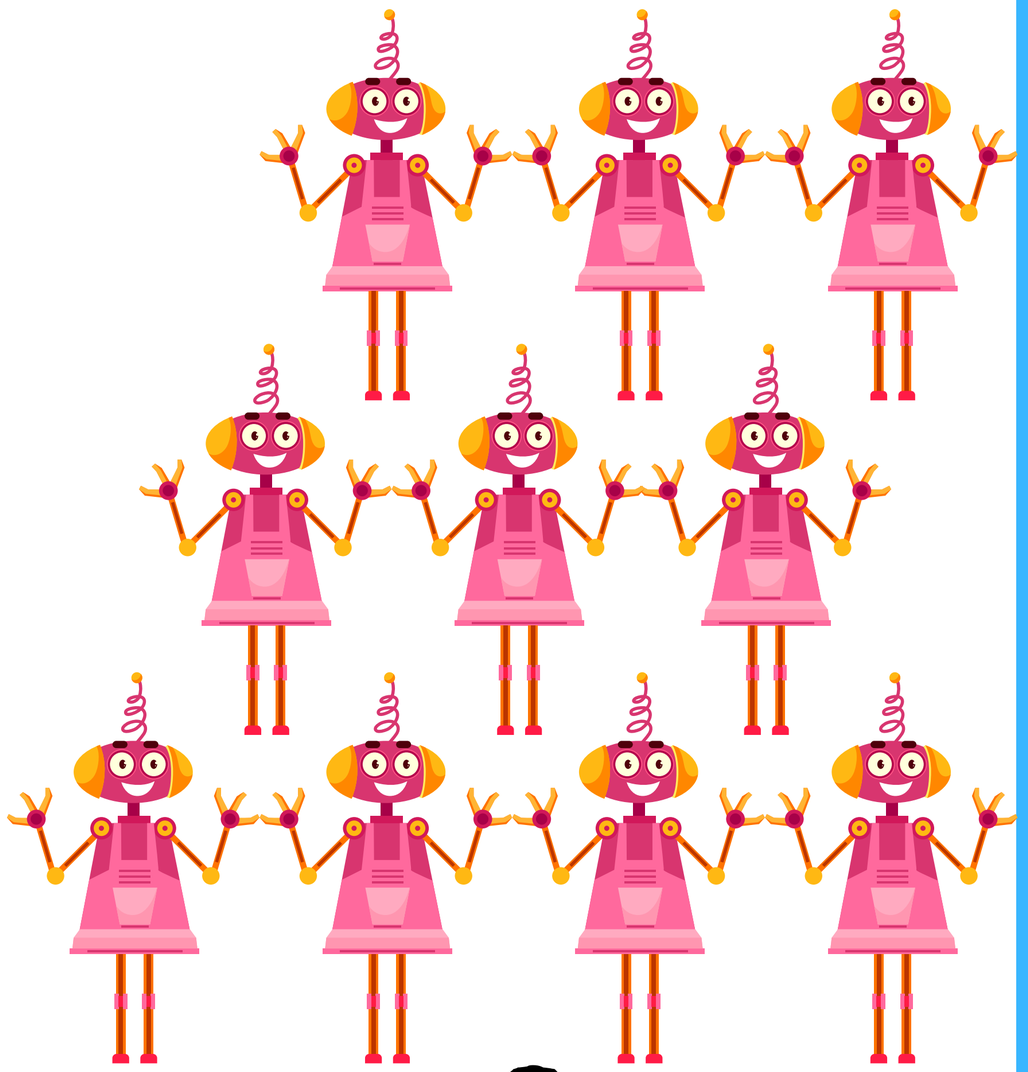

2

annenin okulu

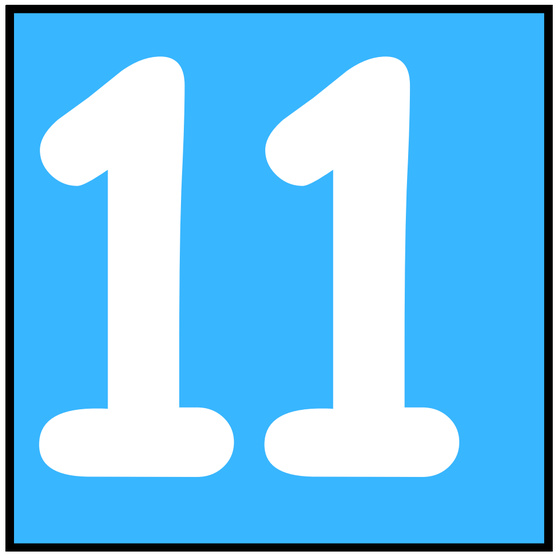

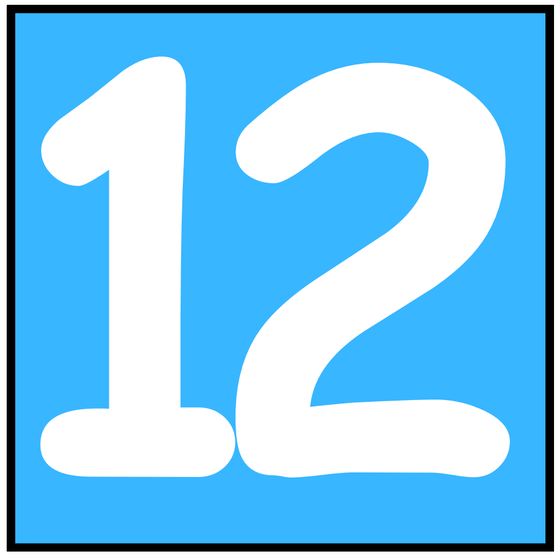

Aşağıdakilerden sayılardan 12 sayısını bulur musun?

1

2

annenin okulu

Aşağıdakilerden sayılardan 15 sayısını bulur musun?

15

17

1

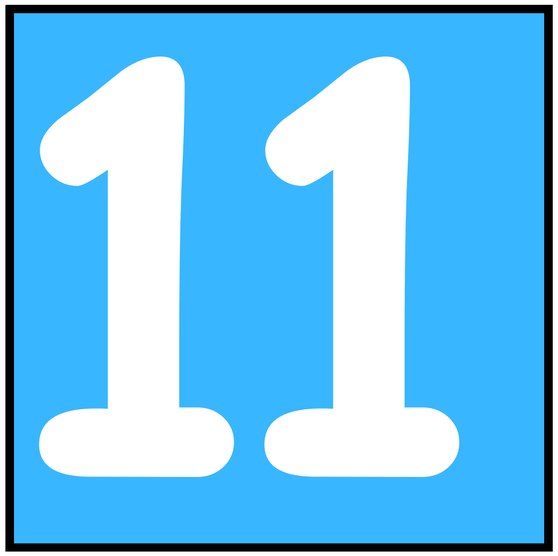

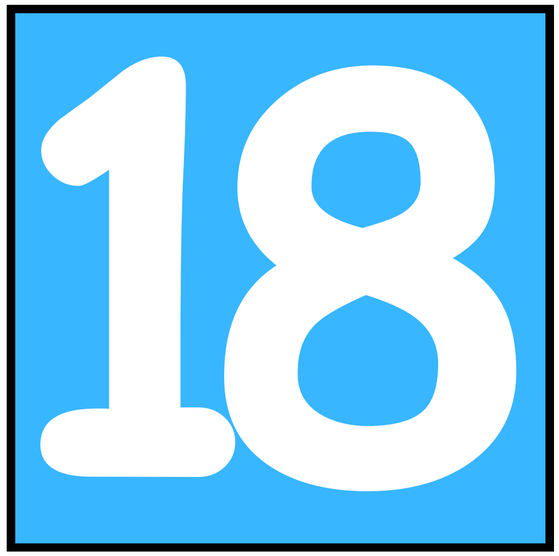

2

annenin okulu

Aşağıdakilerden sayılardan 18 sayısını bulur musun?

1

2

annenin okulu